Математика

Розділ 1. Числа першого десятка

Сьогодні
29.07.2022

Урок №1

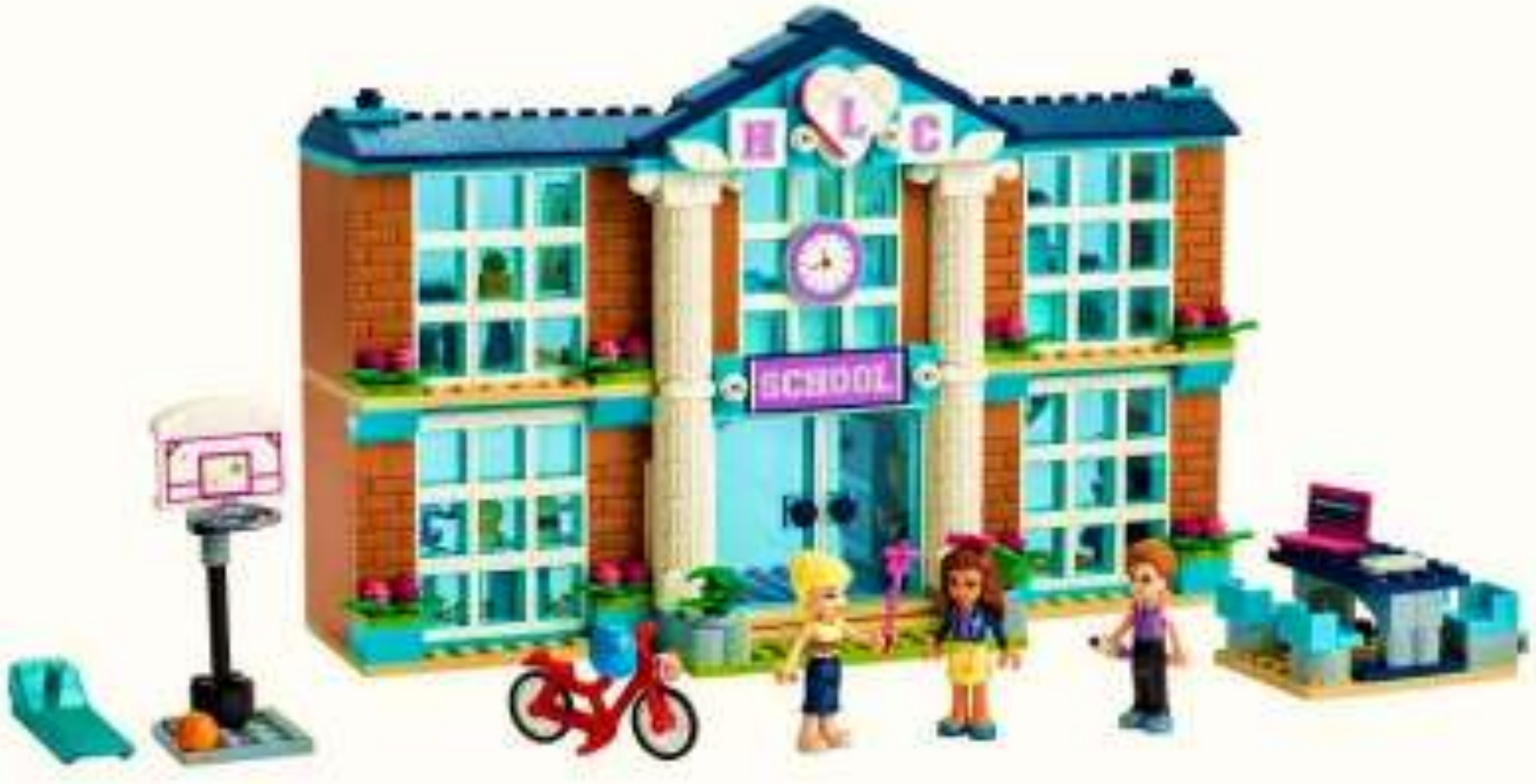

Досліджуємо форми об'єктів

Сьогодні
29.07.2022

Організація класу

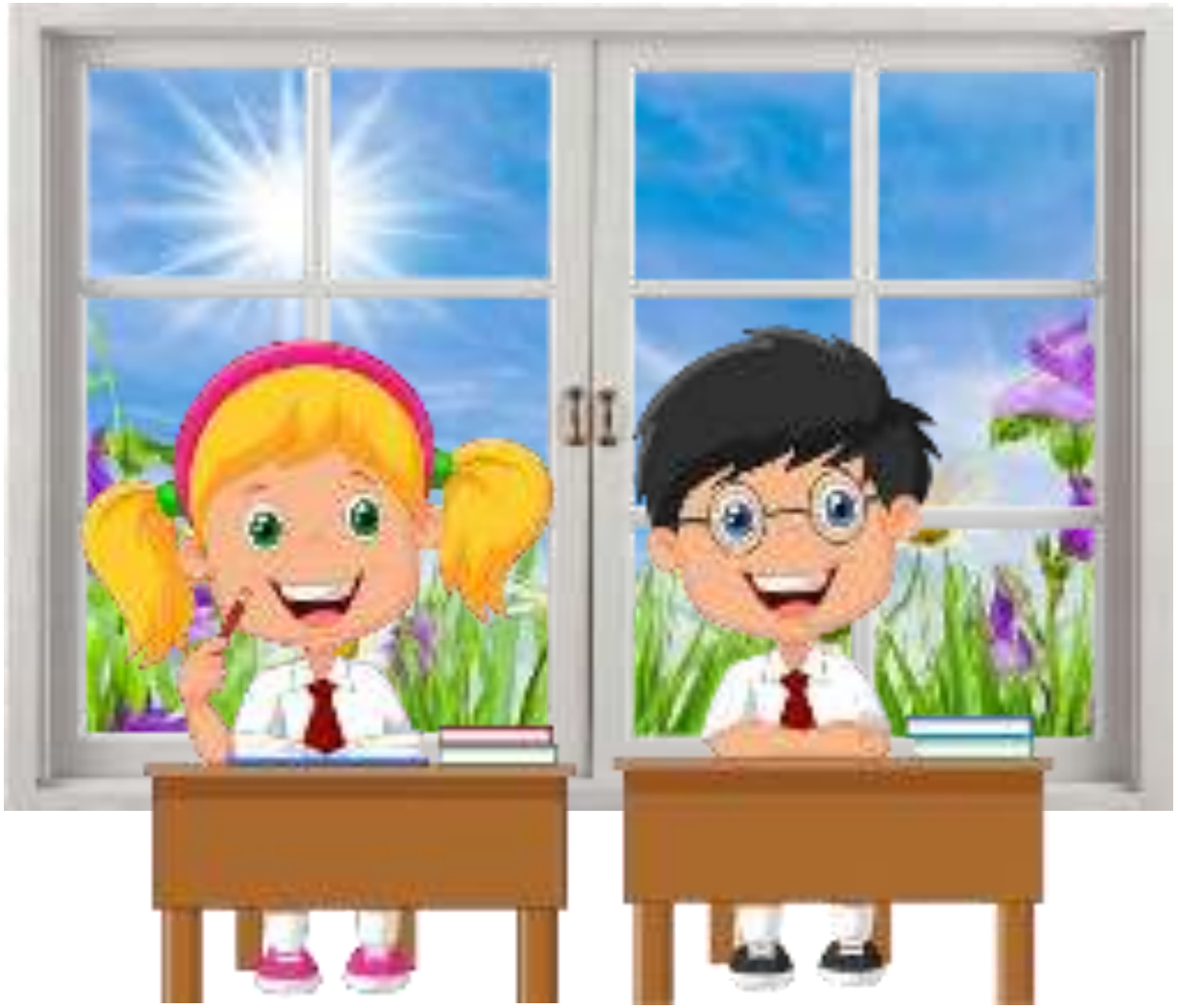

Всіх до класу він скликає
Голосистий наш дзвінок,
І ми радо поспішаєм
Не в садок, а на…
урок.

Сьогодні
29.07.2022

Уточнення знань учнів про математику та її значення в житті людини

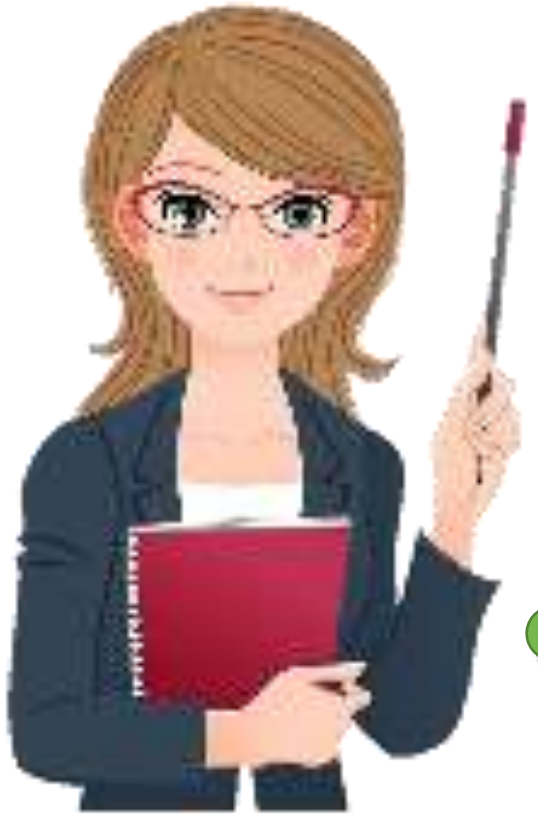

Доброго ранку!

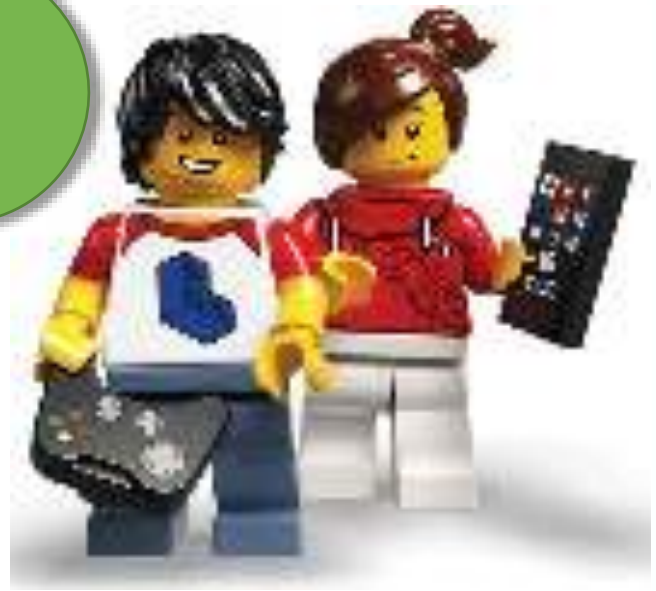

Сьогодні ми починаємо вивчати дуже цікавий і важливий предмет — математику. Математика навчить нас рахувати предмети, розв’язувати задачі.

Сьогодні
29.07.2022

Уточнення знань учнів про математику та її значення в житті людини

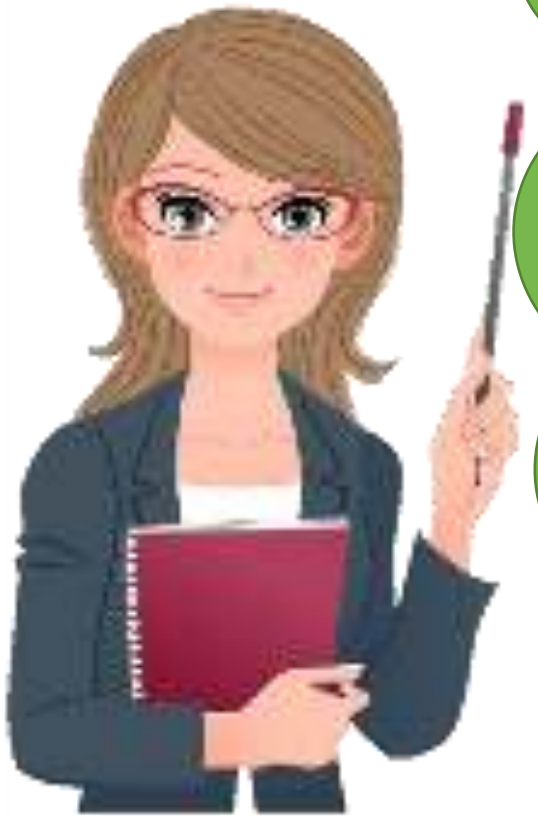

- Опишіть що ви бачите навколо.
- Людину завжди цікавили кількісні відношення між предметами: Чого більше? Чого менше?

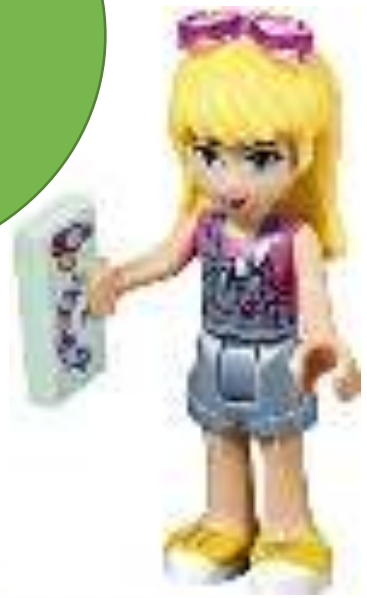

- Тому люди ще в давнину винайшли числа й почали лічити предмети, тварин, плоди тощо… Крім того, люди помітили, що деякі предмети навколишнього світу мають однакову форму.

Сьогодні
29.07.2022

Уточнення знань учнів про математику та її значення в житті людини

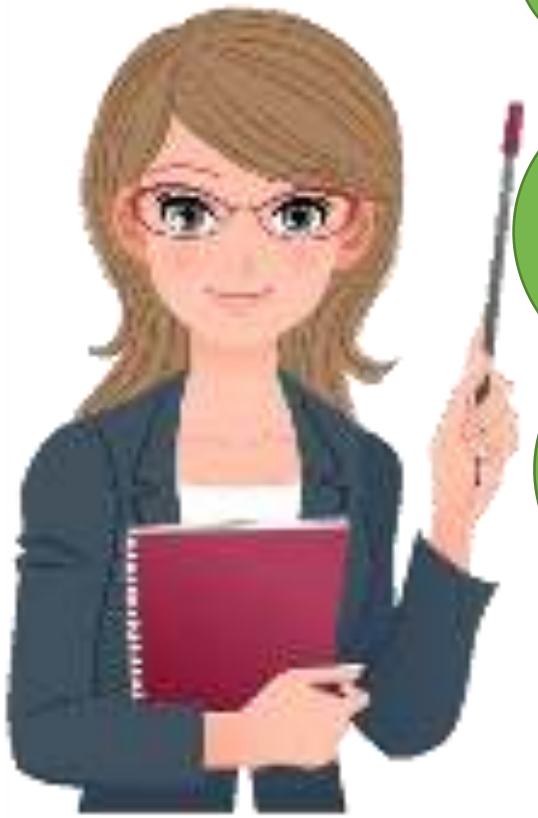

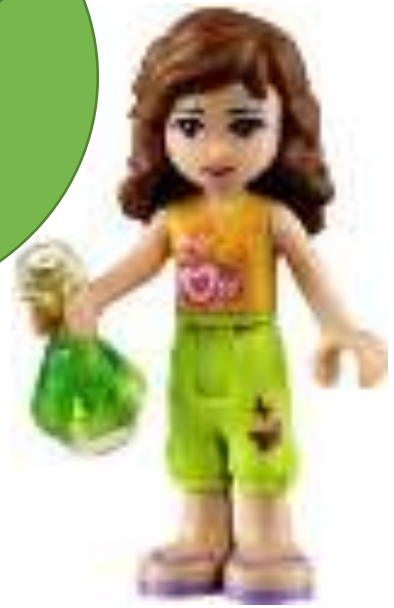

❖ Зосередившись лише на формі предметів, абстрагуючись від інших їх властивостей, люди винайшли геометричні фігури.

❖Числа та дії з ними, геометричні фігури — все це вивчає старовинна наука математика. Сьогодні ми починаємо знайомство в школі з цією наукою.

Сьогодні
29.07.2022

Уточнення знань учнів про математику та її значення в житті людини

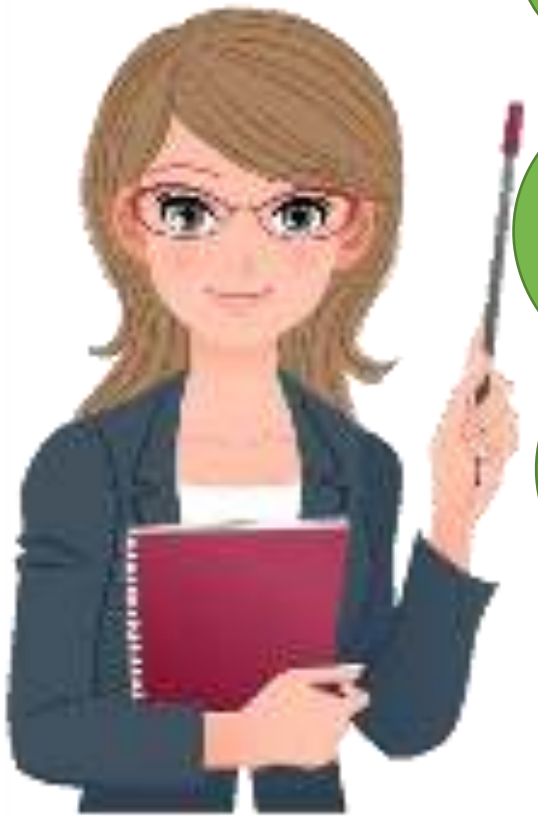

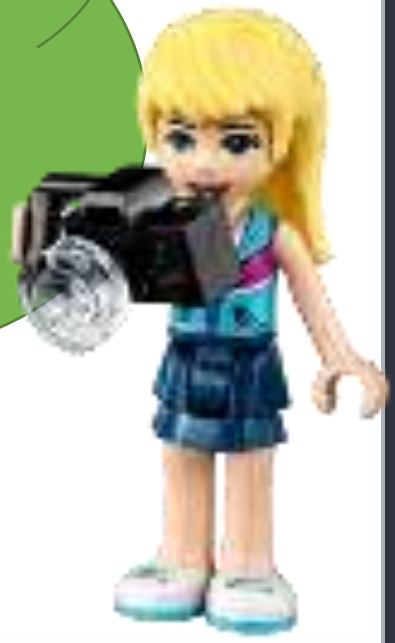

❖Саме математика допомагає людині зрозуміти, описати й дослідити світ навколо себе. Тому, хто «подружиться» з математикою, вона допоможе навчитися мислити й приймати правильні рішення, навчить бути терплячим і наполегливим у досягненні успіху, правильно будувати життєві плани, помічати й розуміти незвичні речі.

Сьогодні
29.07.2022

Уточнення знань учнів про математику та її значення в житті людини

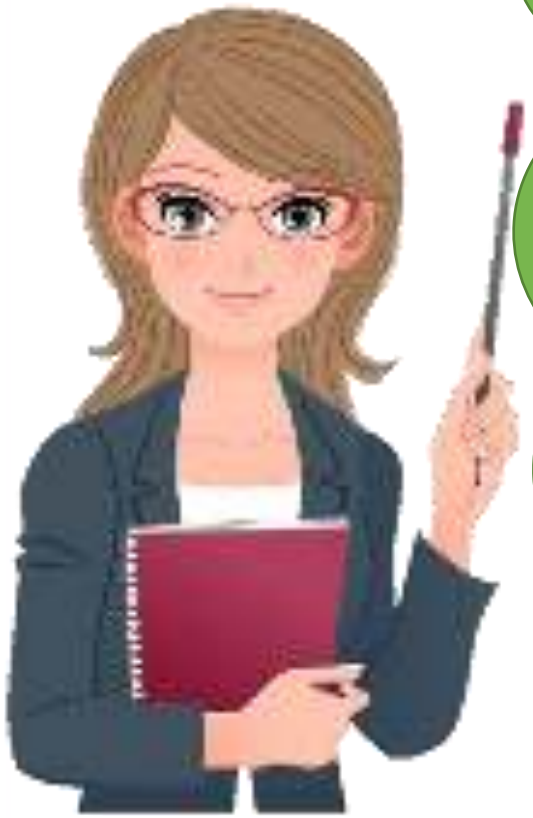

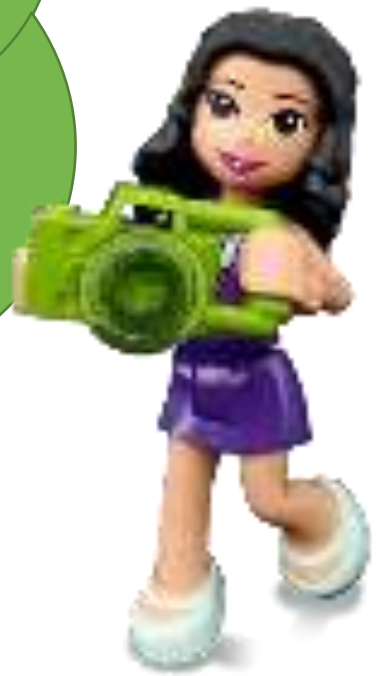

❖ Математика має свою особливу мову — мову цифр, знаків, фігур.

❖Чи доводилося вам помічати математичні символи довкола? Які саме?

Сьогодні
29.07.2022

Упізнавання відомих геометричних форм в навколишніх предметах. Гра «Назви предмет/фігуру»

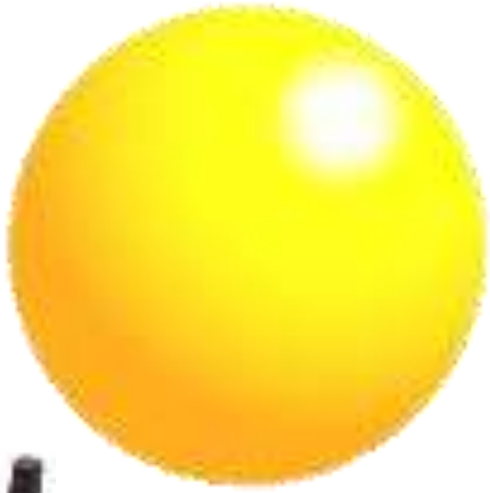

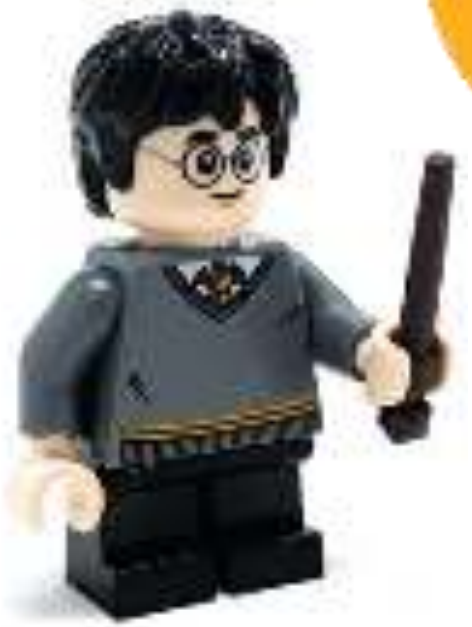

Куля

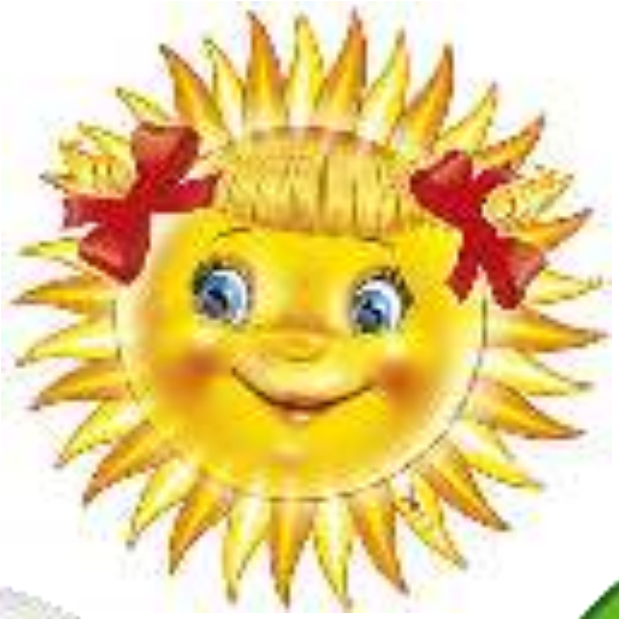

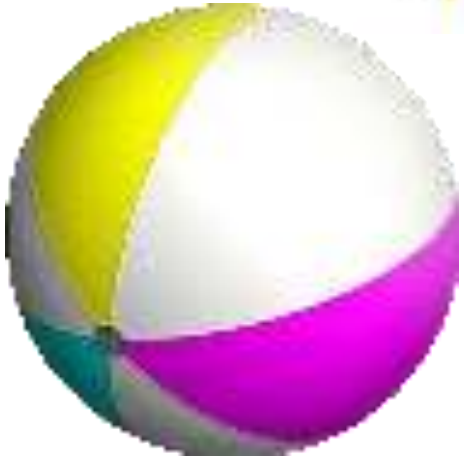

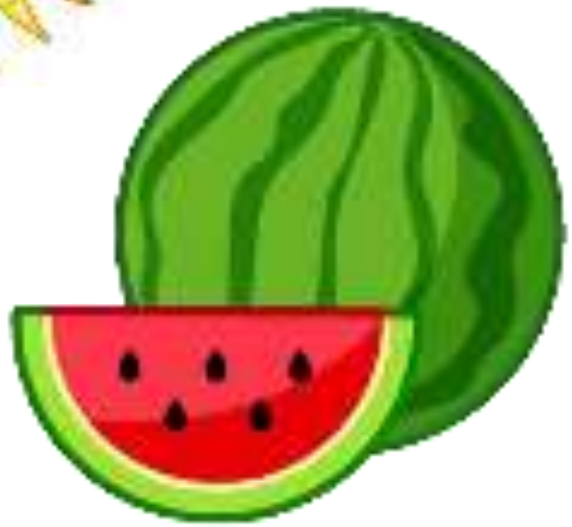

Сьогодні
29.07.2022

Упізнавання відомих геометричних форм в навколишніх предметах. Гра «Назви предмет/фігуру»

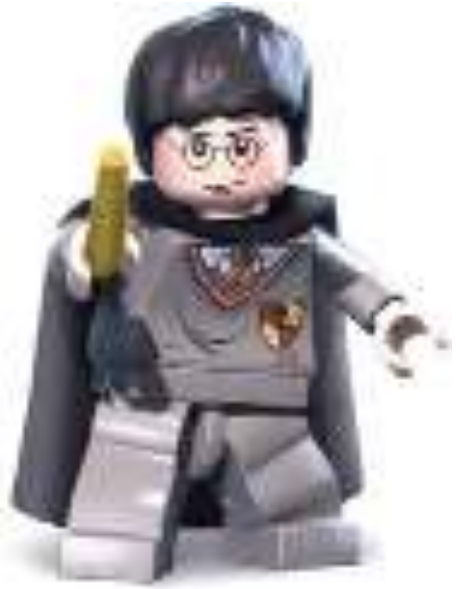

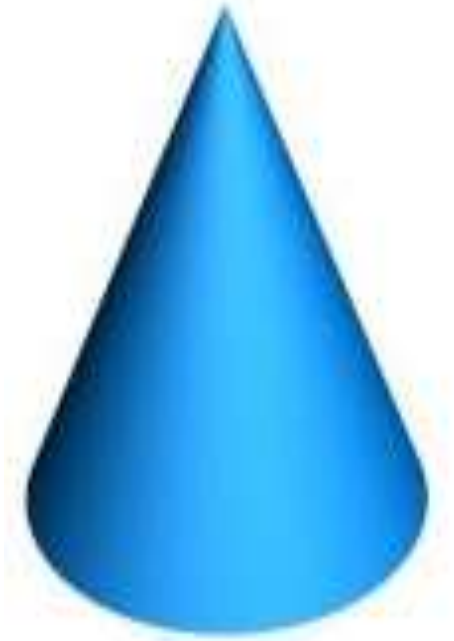

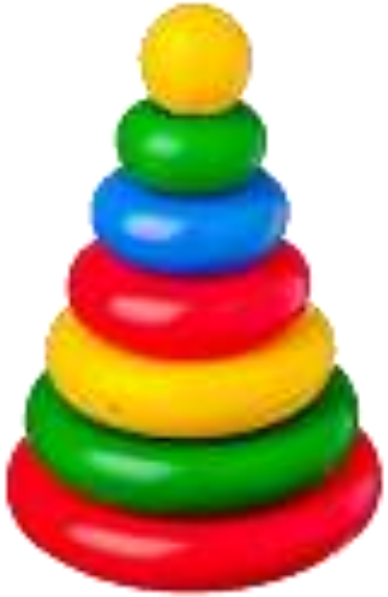

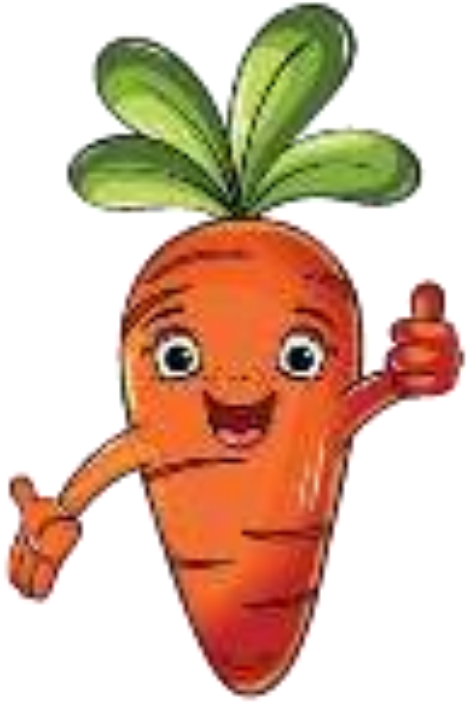

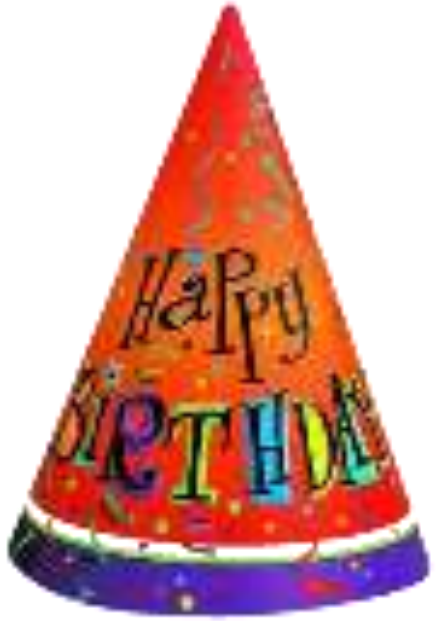

Конус

Сьогодні
29.07.2022

Упізнавання відомих геометричних форм в навколишніх предметах. Гра «Назви предмет/фігуру»

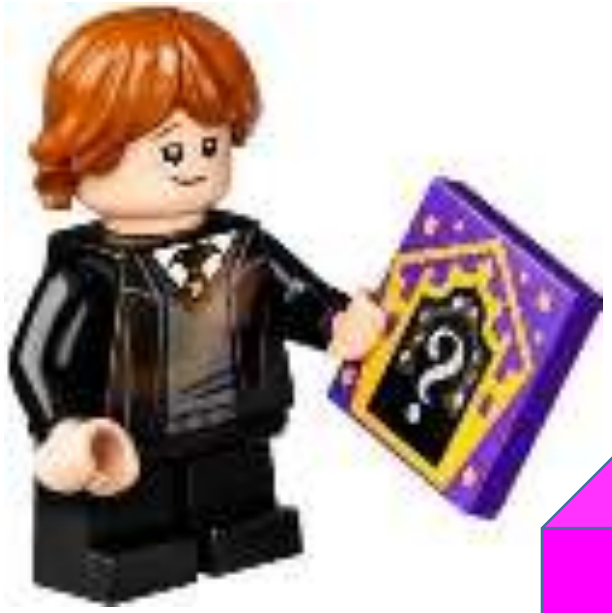

Куб

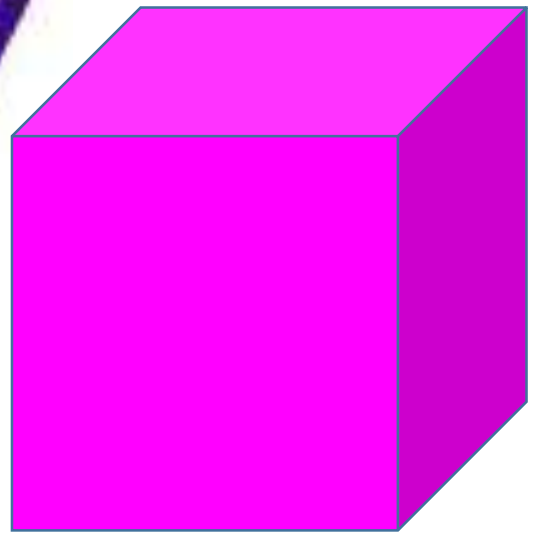

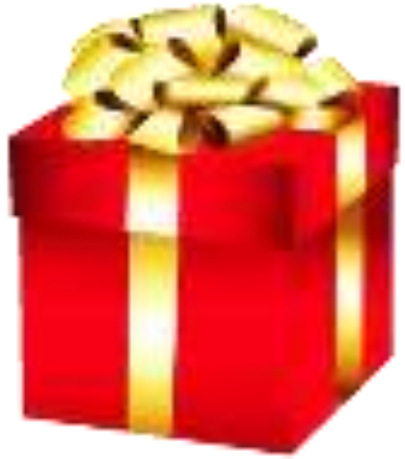

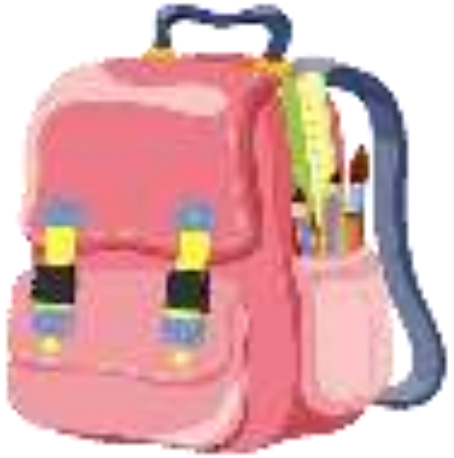

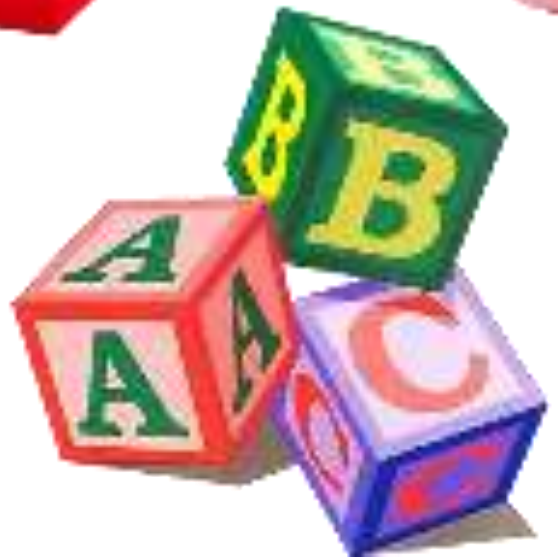

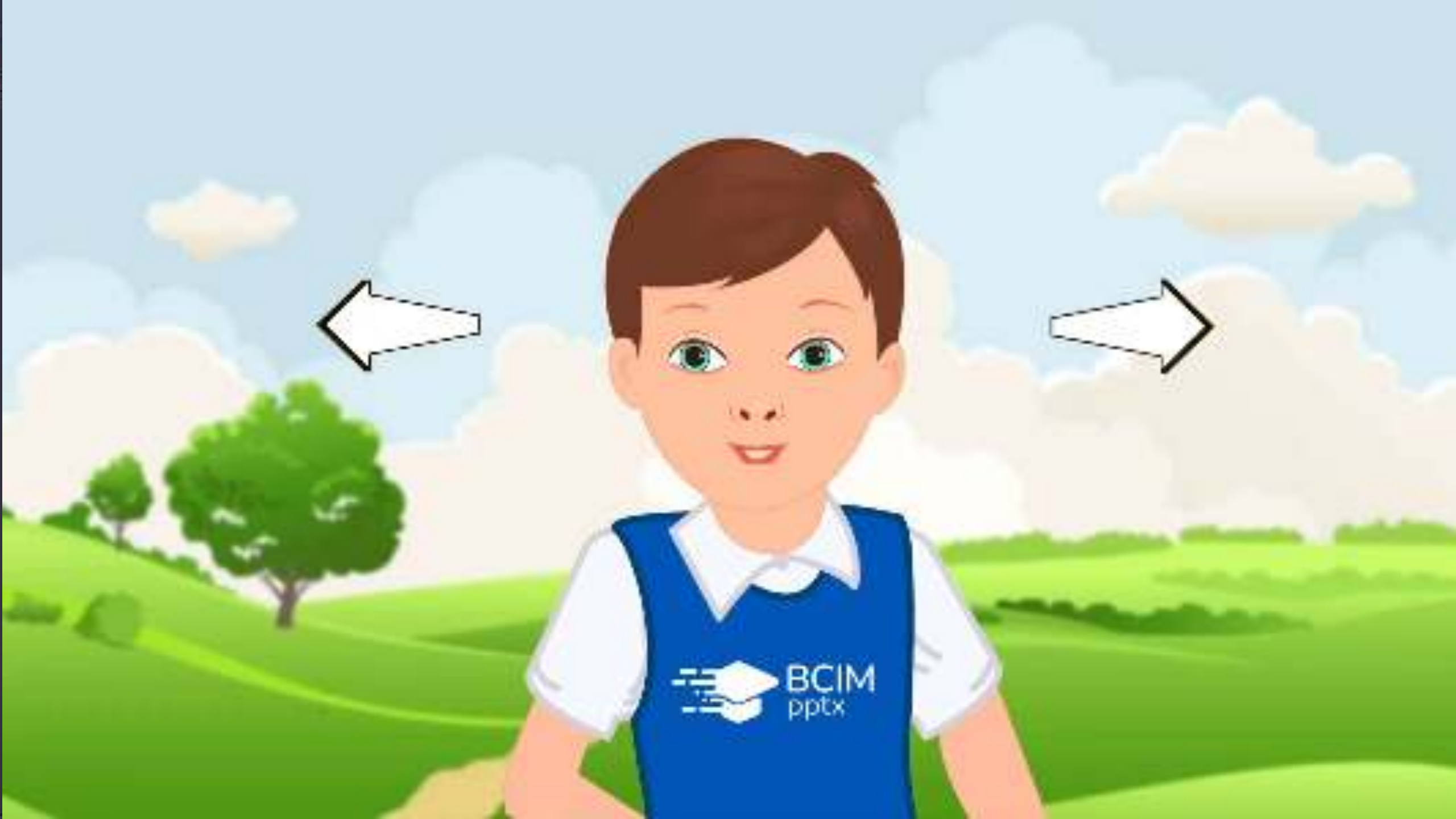
BCIM
pptx

Сьогодні
29.07.2022

Розпізнавання геометричних фігур. Практична вправа з роздавальним матеріалом (набором геометричних фігур різних кольорів).

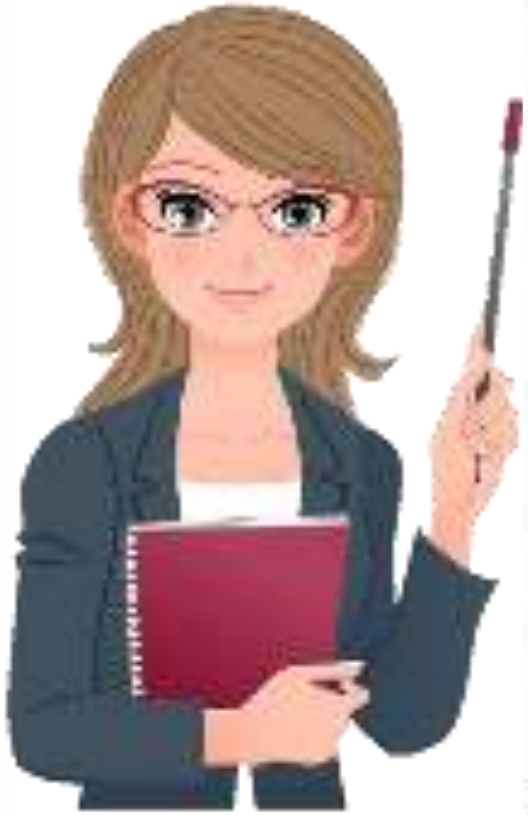

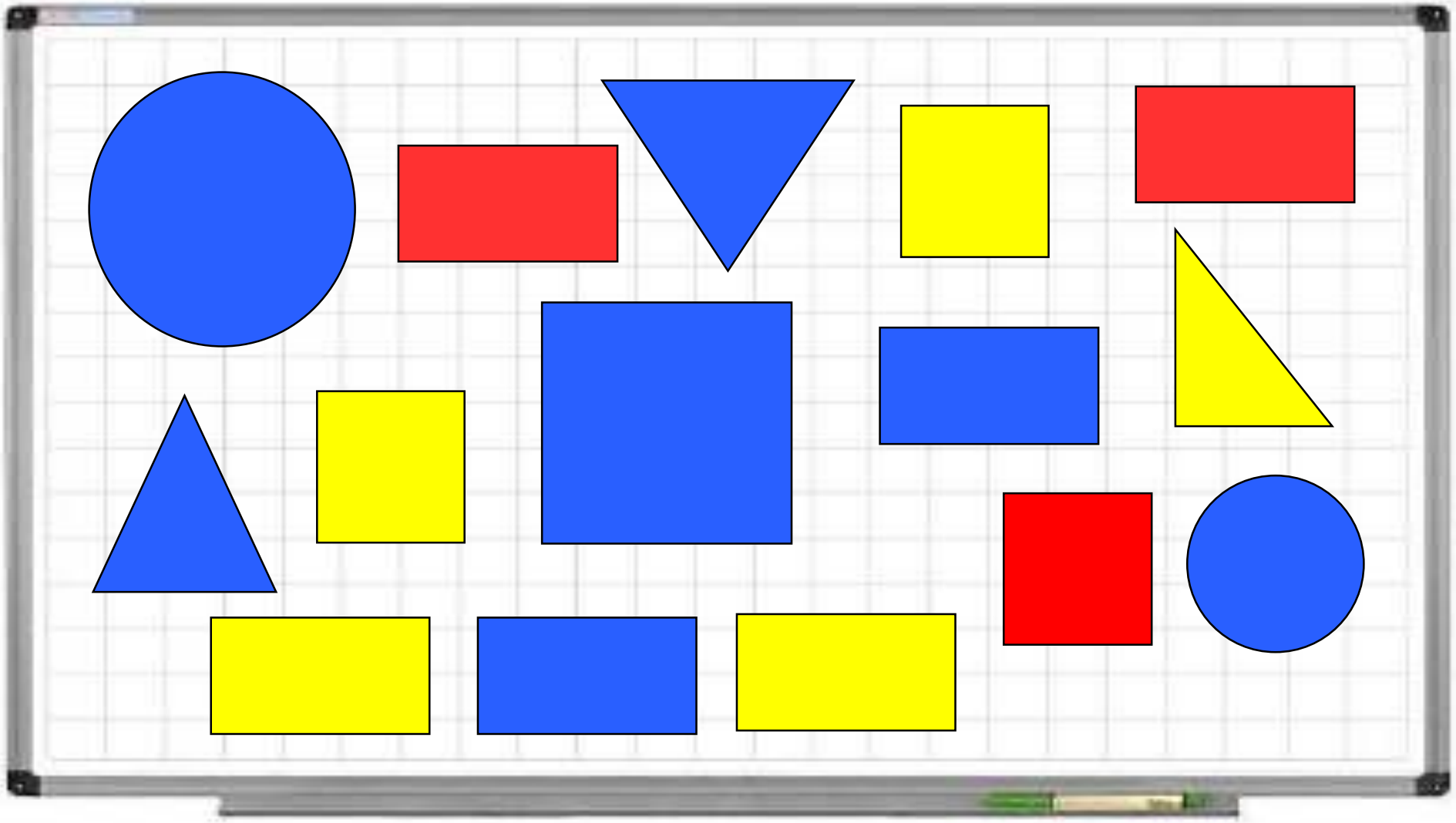

Сьогодні
29.07.2022

Розпізнавання геометричних фігур. Практична вправа з роздавальним матеріалом (набором геометричних фігур різних кольорів).

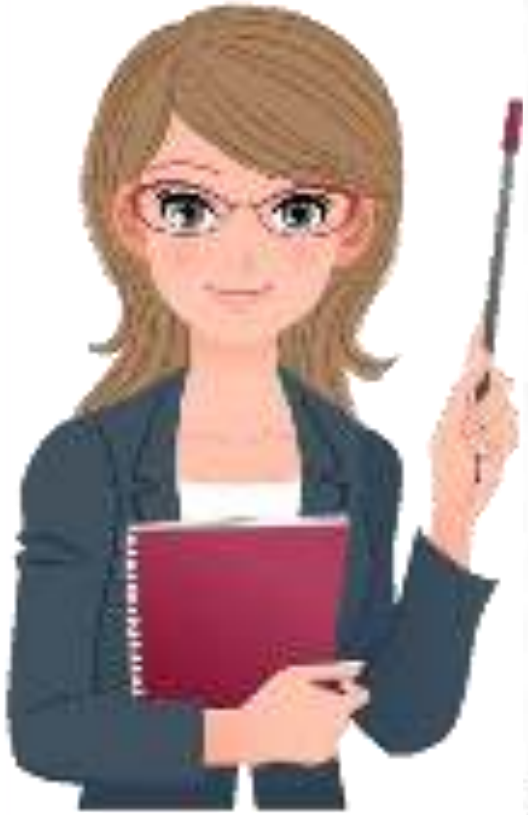

❖ Виберіть всі трикутники.

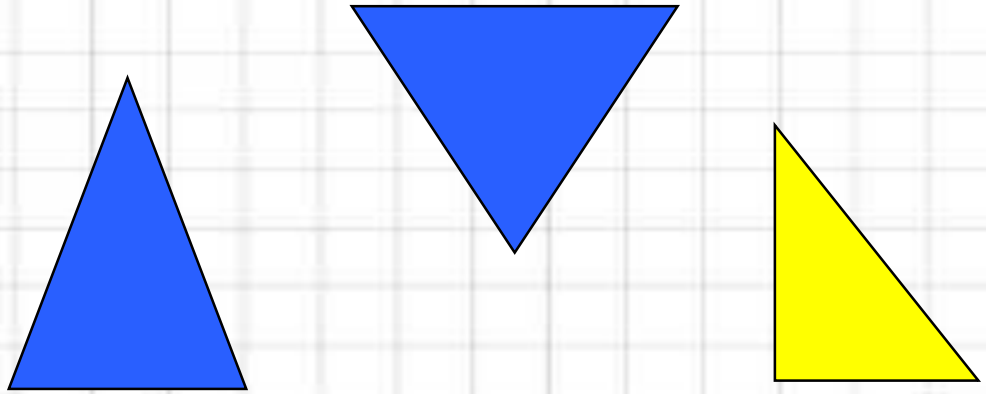

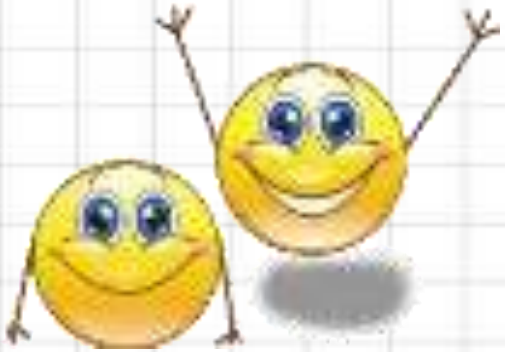

Сьогодні
29.07.2022

Розпізнавання геометричних фігур. Практична вправа з роздавальним матеріалом (набором геометричних фігур різних кольорів).

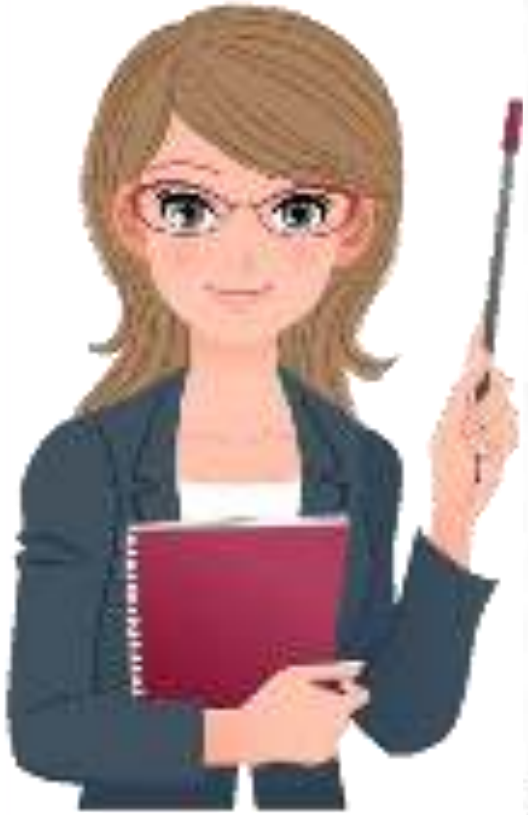

❖ Виберіть всі сині трикутники.

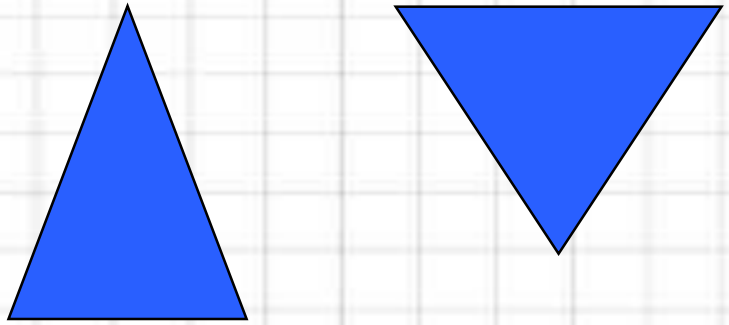

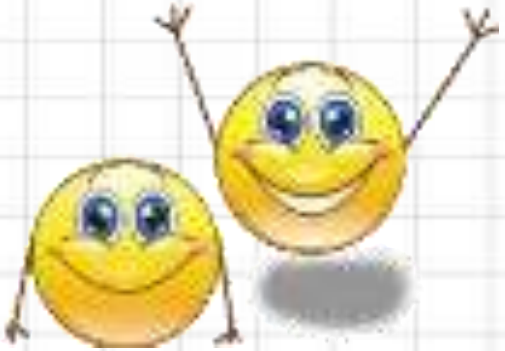

Сьогодні
29.07.2022

Розпізнавання геометричних фігур. Практична вправа з роздавальним матеріалом (набором геометричних фігур різних кольорів).

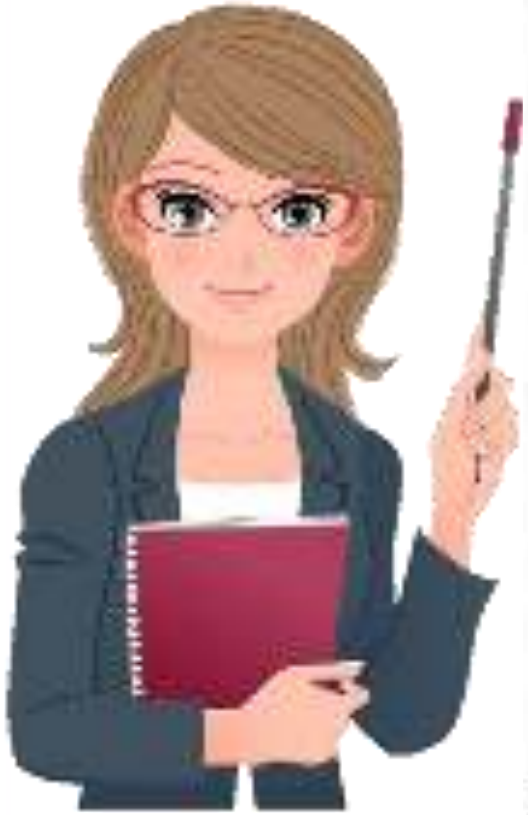

❖ Виберіть сині круги.

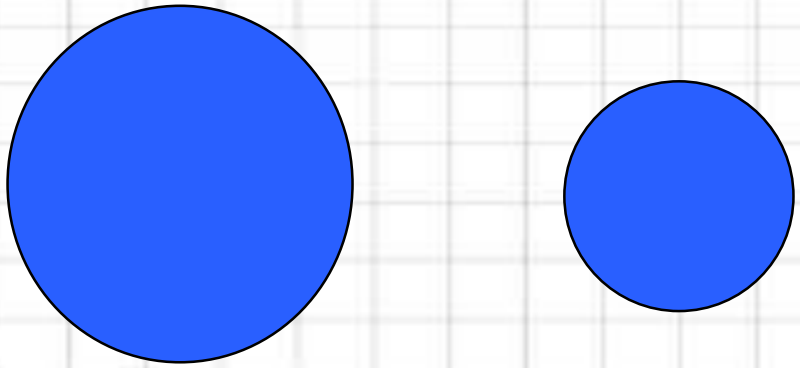

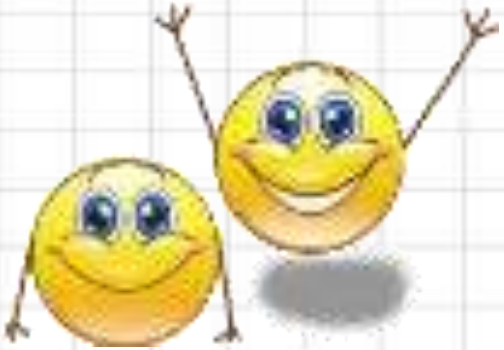

Сьогодні
29.07.2022

Розпізнавання геометричних фігур. Практична вправа з роздавальним матеріалом (набором геометричних фігур різних кольорів).

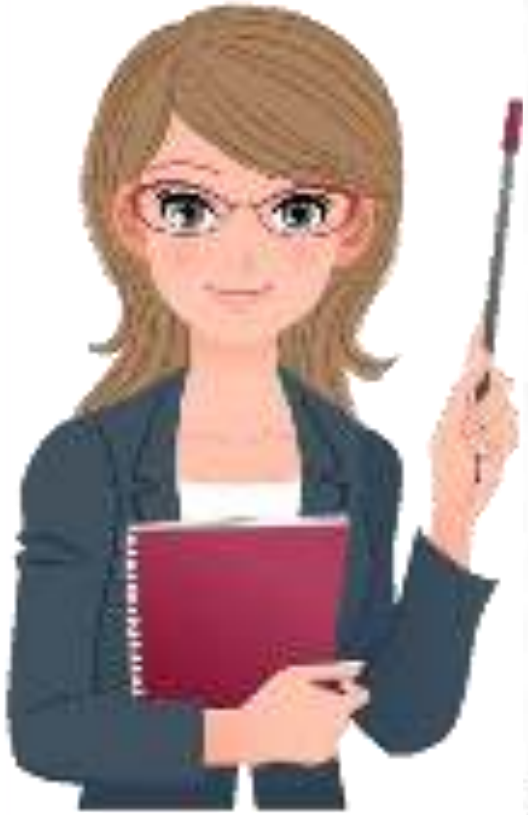

❖ Виберіть всі круги.

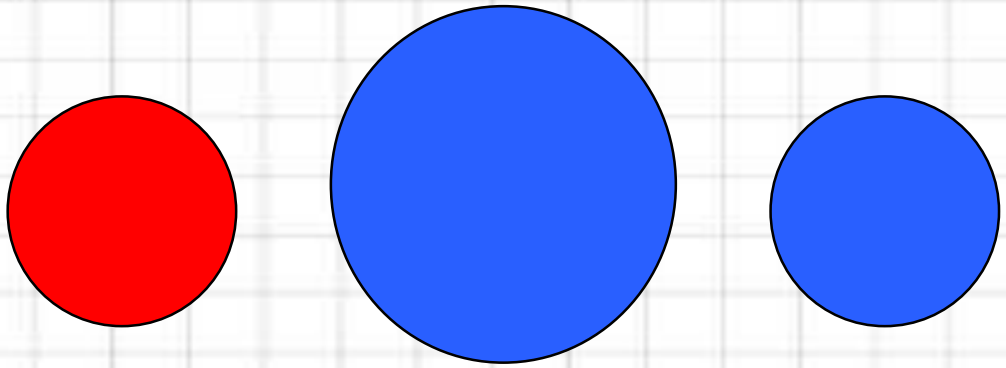

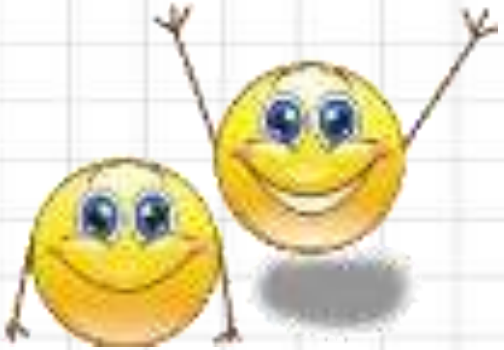

Сьогодні
29.07.2022

Розпізнавання геометричних фігур. Практична вправа з роздавальним матеріалом (набором геометричних фігур різних кольорів).

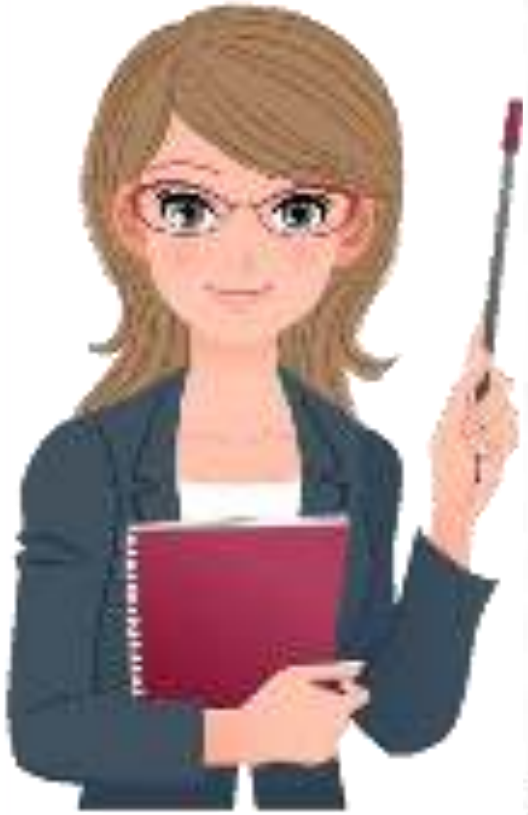

❖ Виберіть всі квадрати.

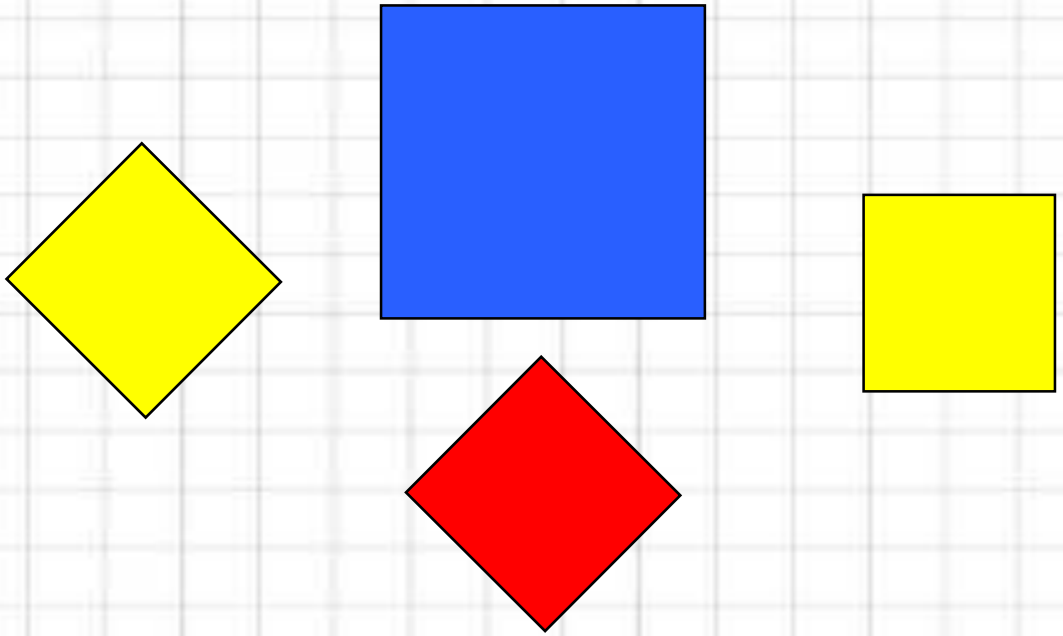

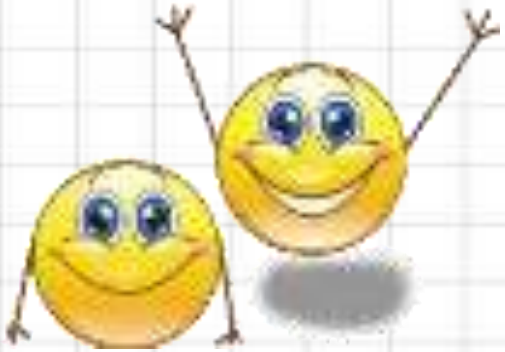

Сьогодні
29.07.2022

Розпізнавання геометричних фігур. Практична вправа з роздавальним матеріалом (набором геометричних фігур різних кольорів).

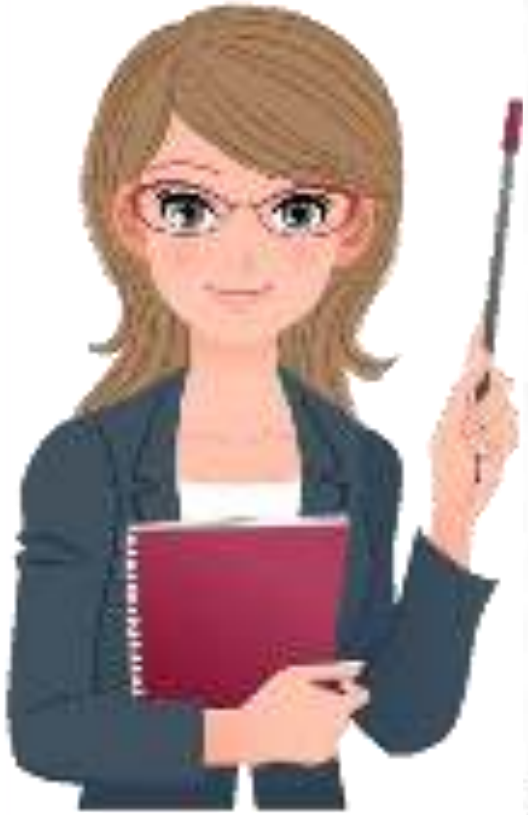

❖ Виберіть всі жовті квадрати.

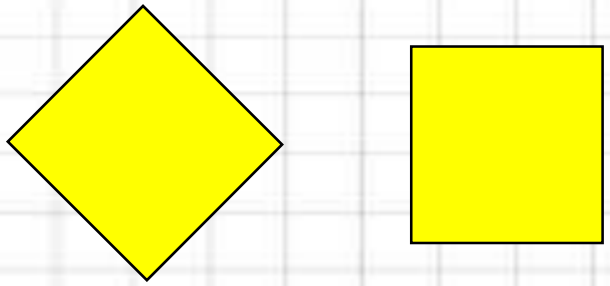

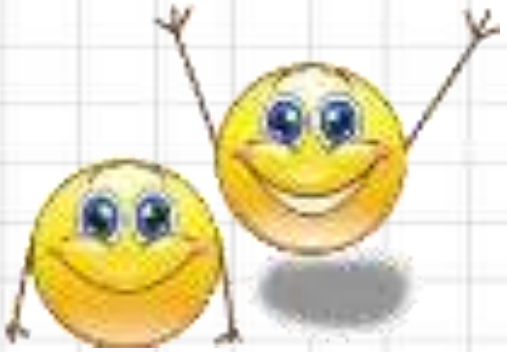

Сьогодні
29.07.2022

Розпізнавання геометричних фігур. Практична вправа з роздавальним матеріалом (набором геометричних фігур різних кольорів).

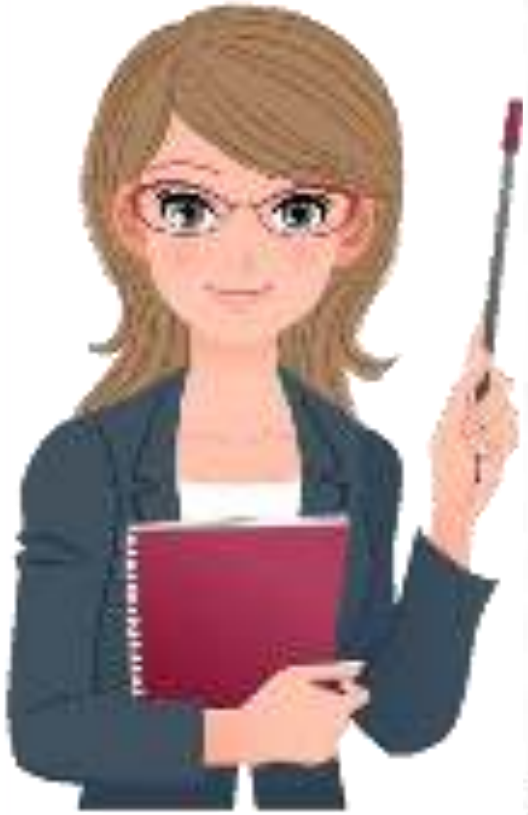

❖ Виберіть всі жовті прямокутники.

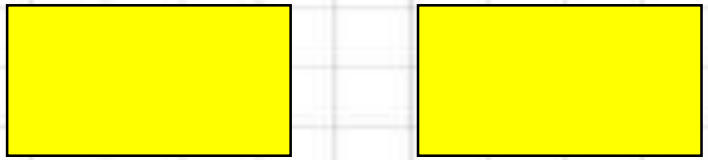

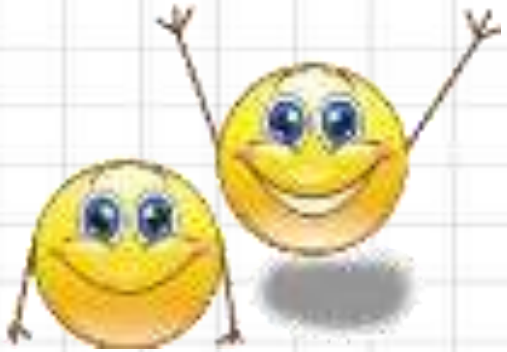

Сьогодні
29.07.2022

Розпізнавання геометричних фігур. Практична вправа з роздавальним матеріалом (набором геометричних фігур різних кольорів).

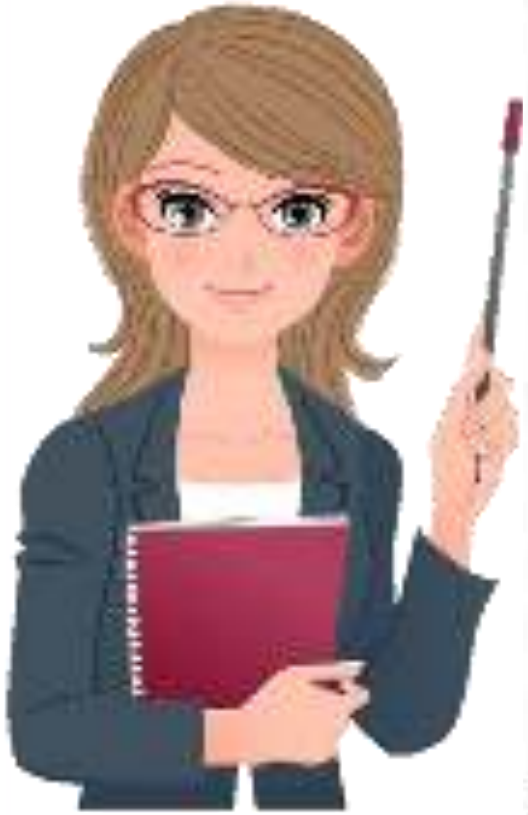

❖ Виберіть всі прямокутники.

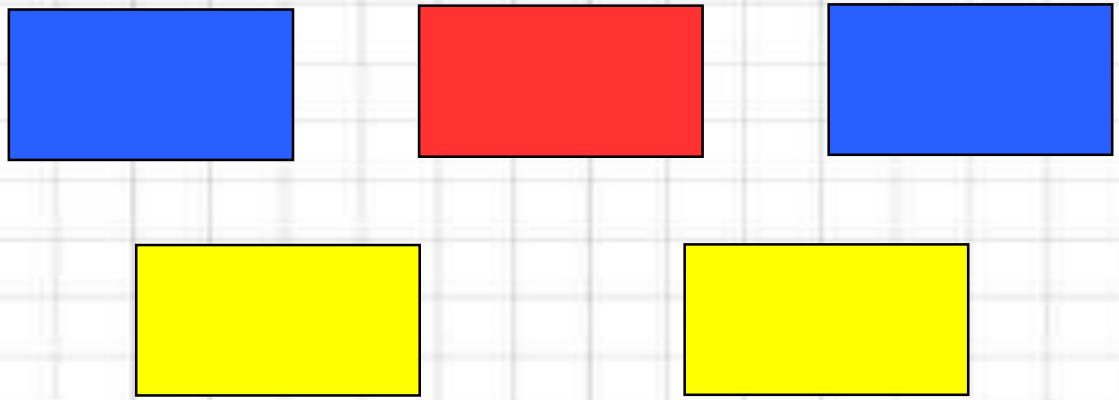

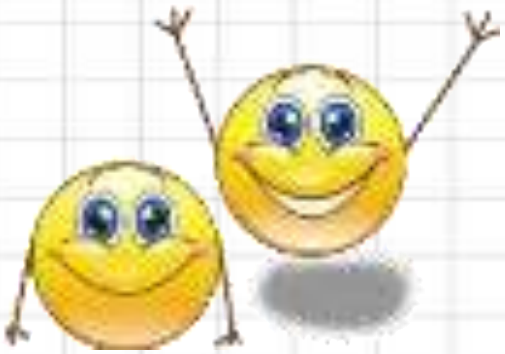

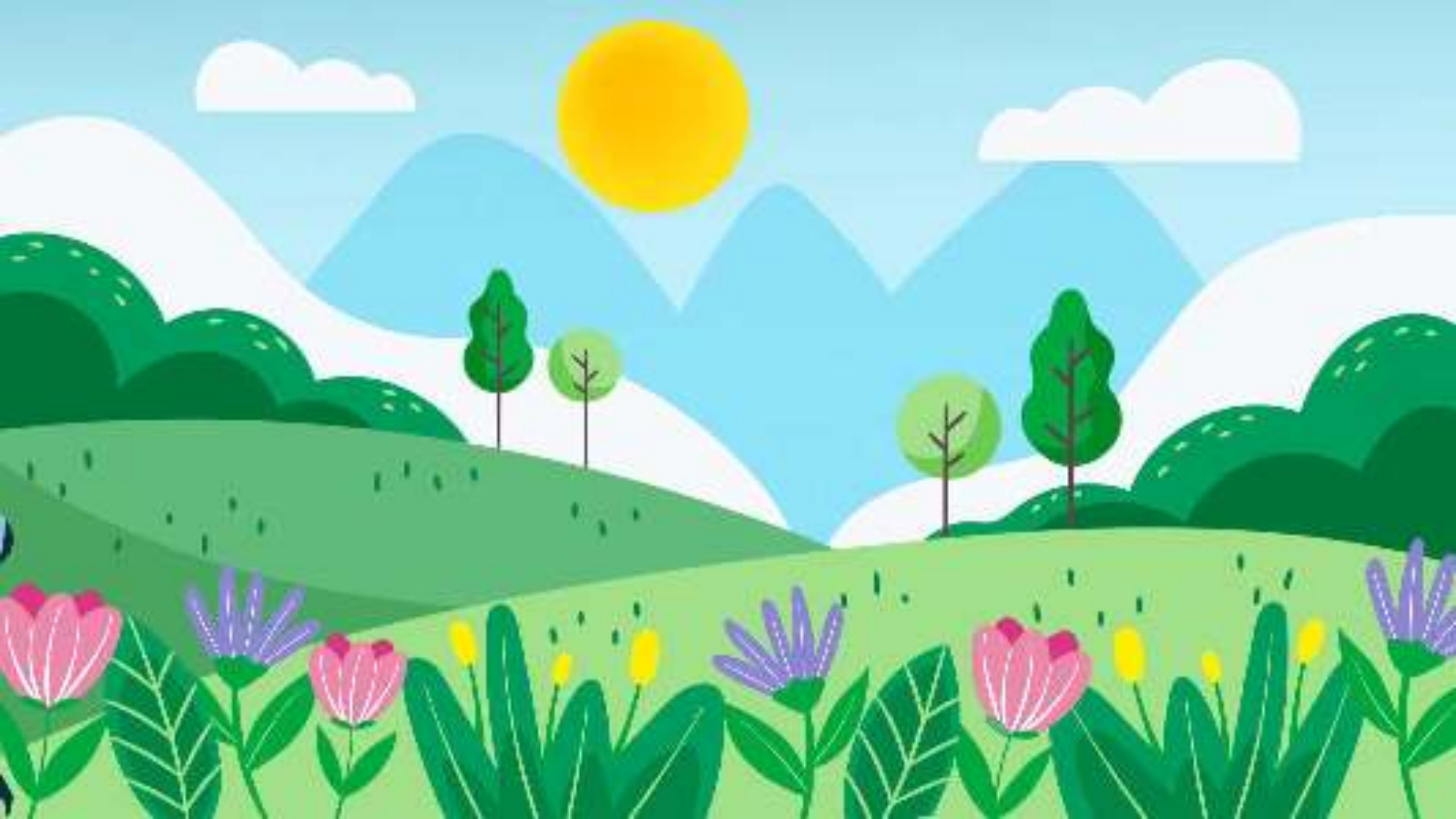

Сьогодні
29.07.2022

Завдання 1.

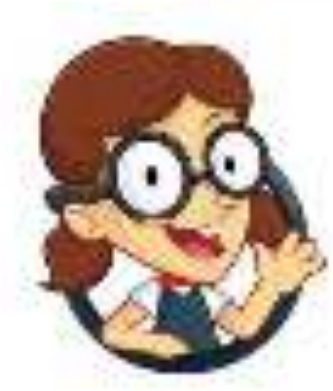

Опиши, що ти бачиш на малюнку.

Будівля школи

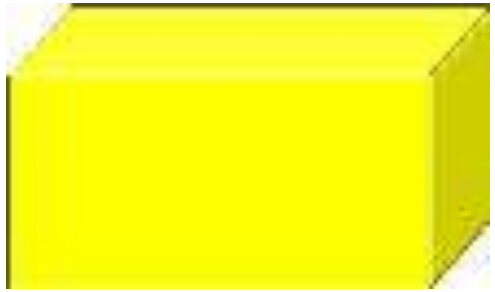

Паралелепіпед

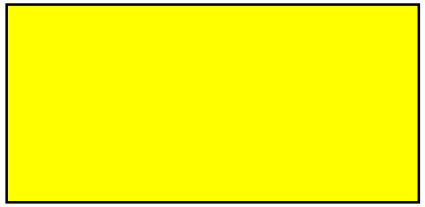

Прямокутник

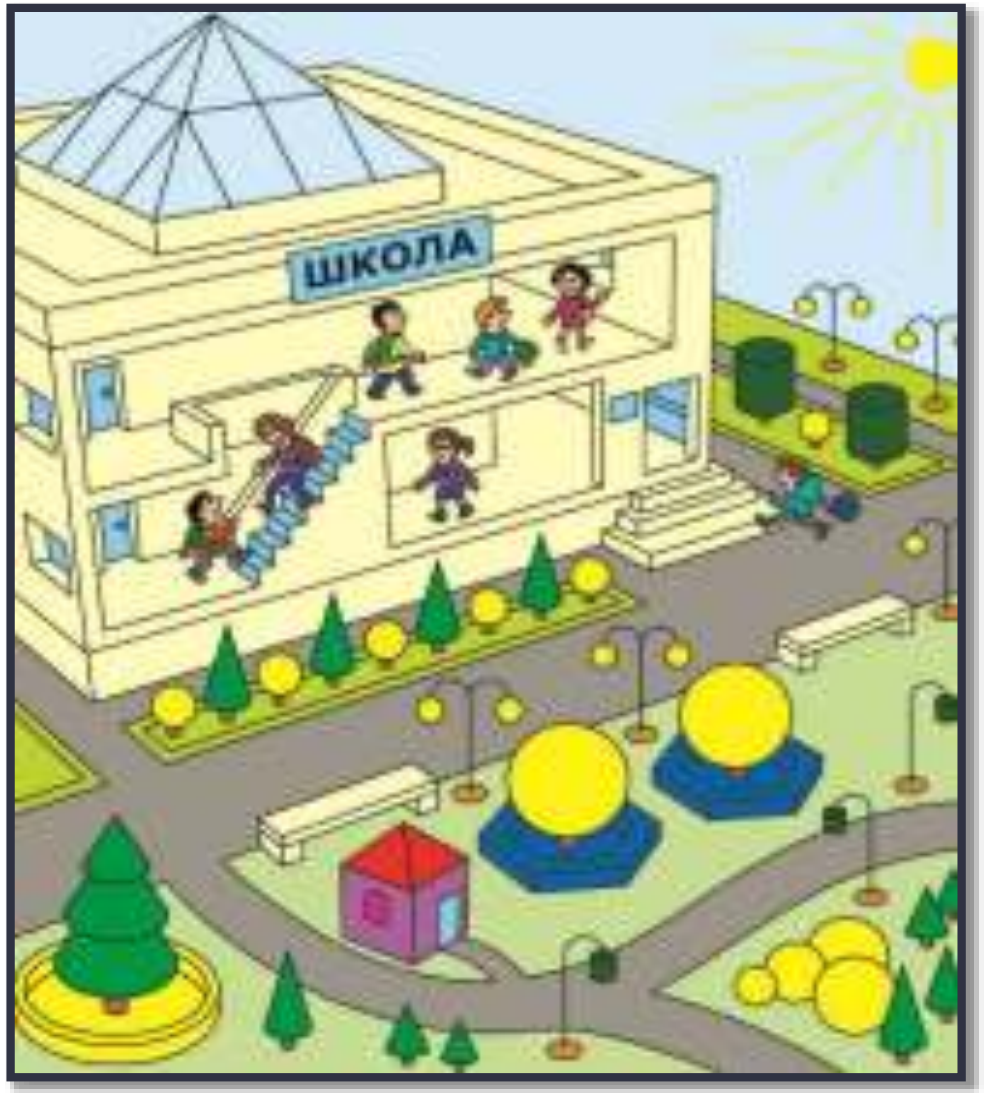

Зошит.
Сторінка
2

Сьогодні
29.07.2022

Завдання 1. Опиши, що ти бачиш на малюнку.

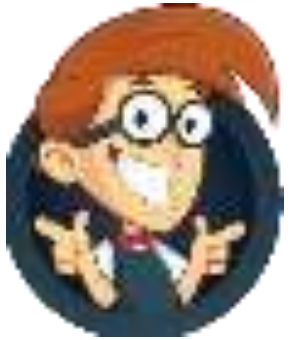

Дах школи

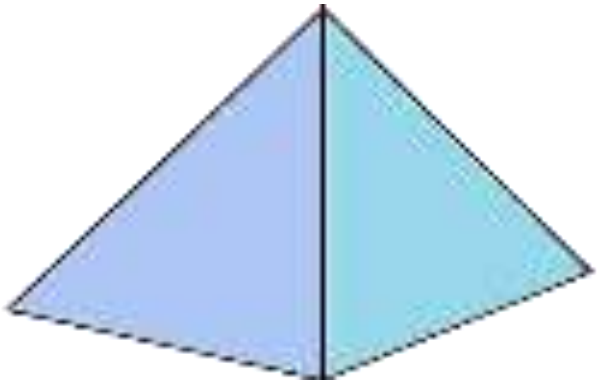

Піраміда

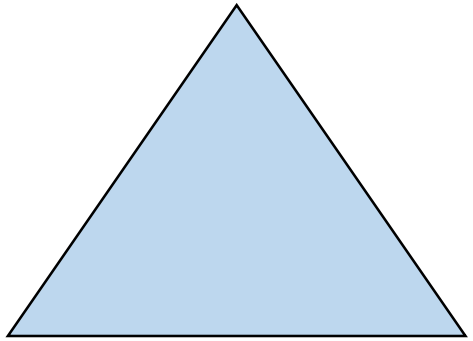

Трикутник

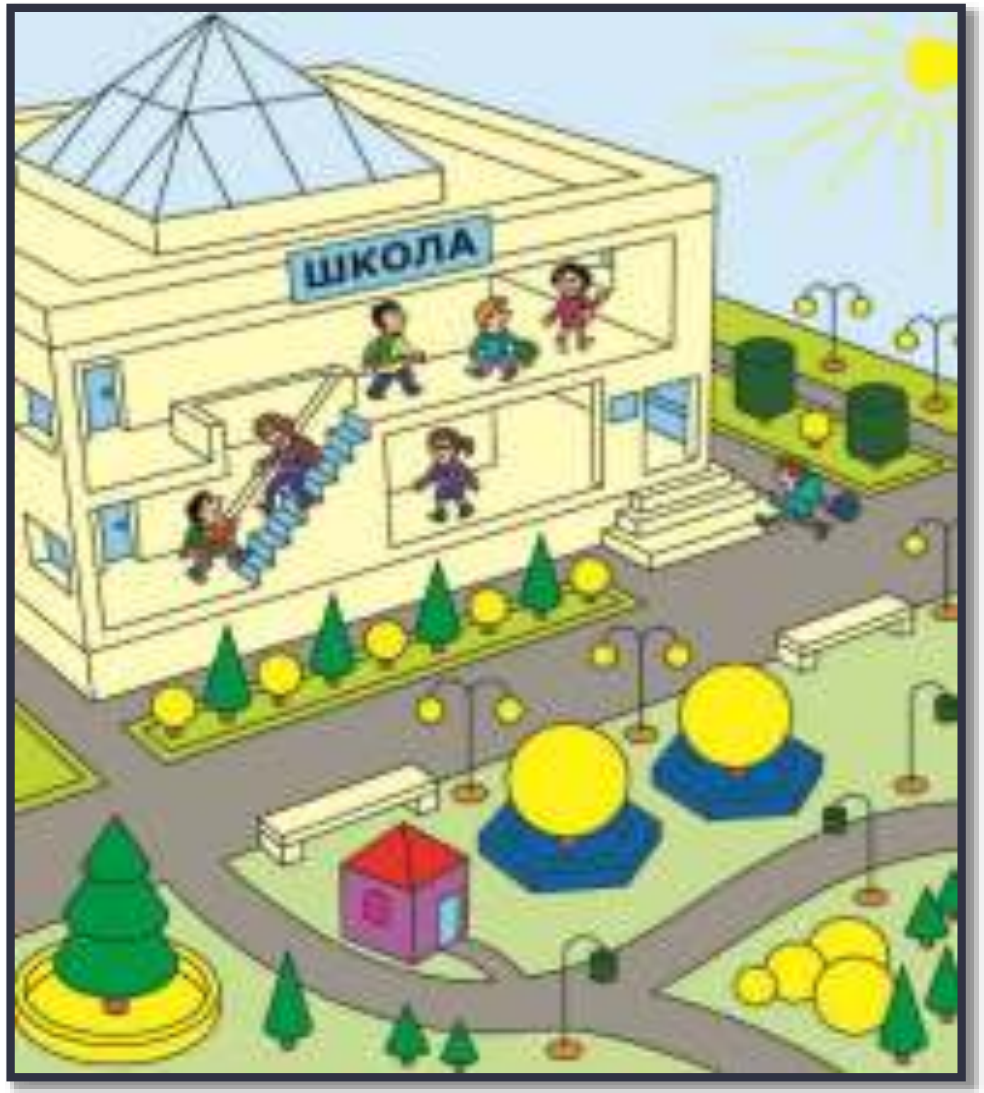

Зошит.
Сторінка
2

Сьогодні
29.07.2022

Завдання 1. Опиши, що ти бачиш на малюнку.

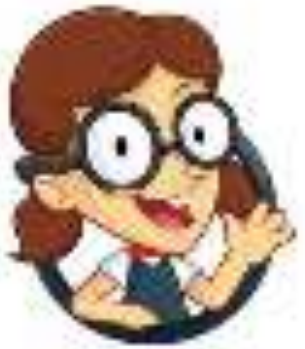

Дерева

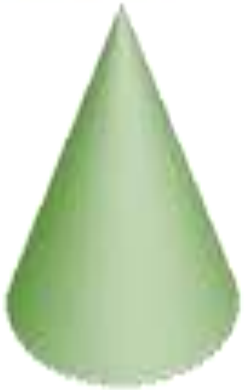

Конус

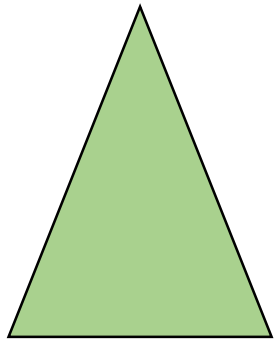

Трикутник

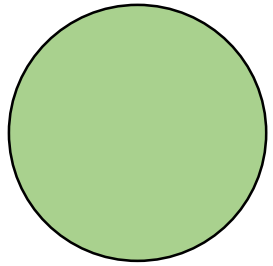

Коло

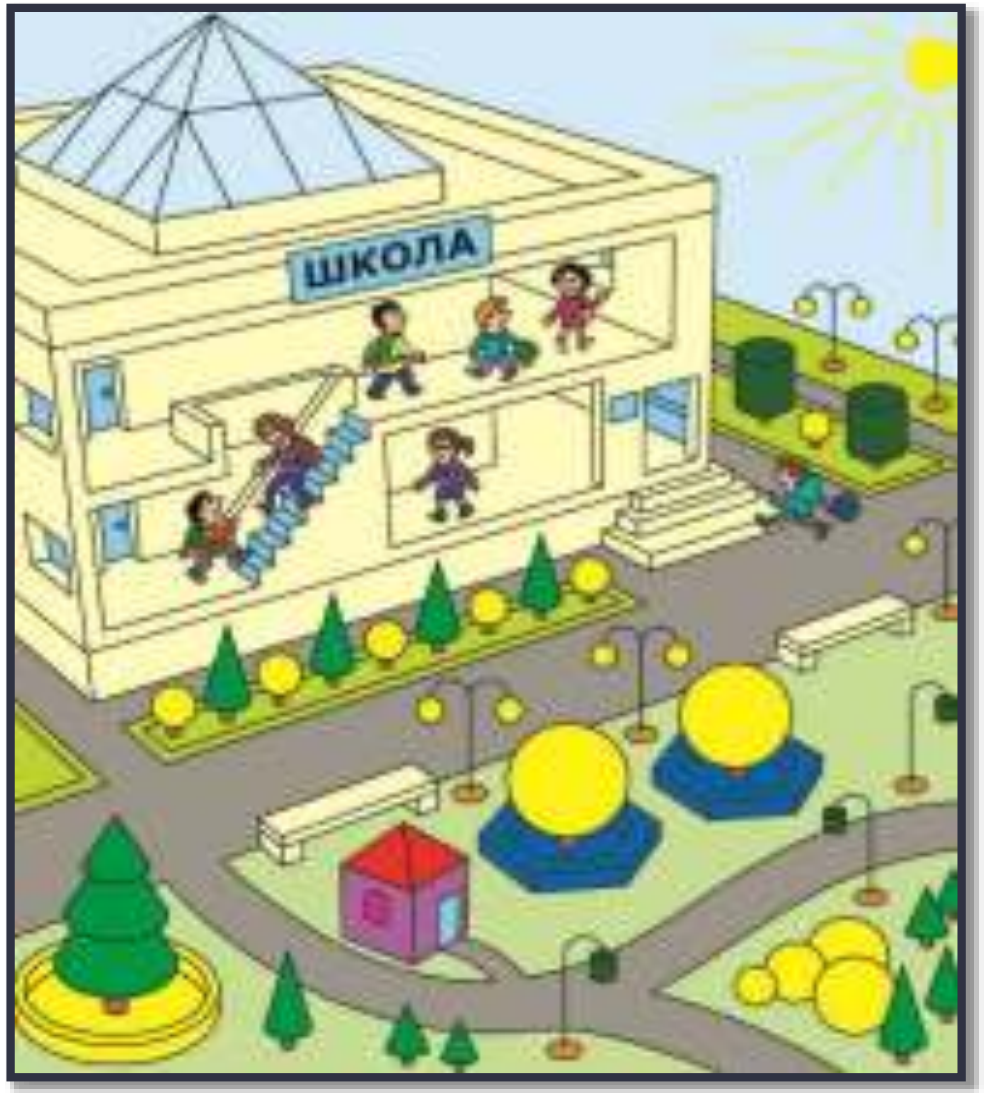

Зошит.
Сторінка
2

Сьогодні
29.07.2022

Завдання 1. Опиши, що ти бачиш на малюнку.

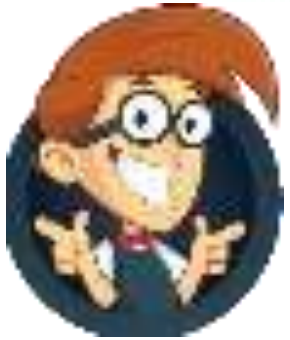

Дерева

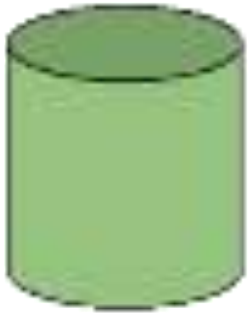

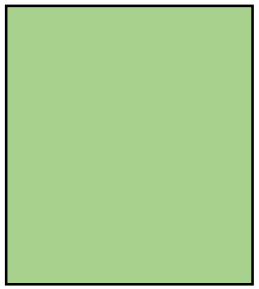

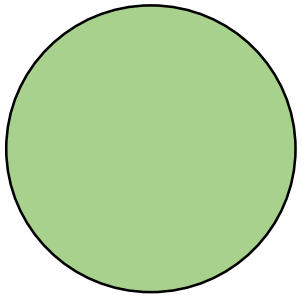

Циліндр **Прямокутник** **Коло**

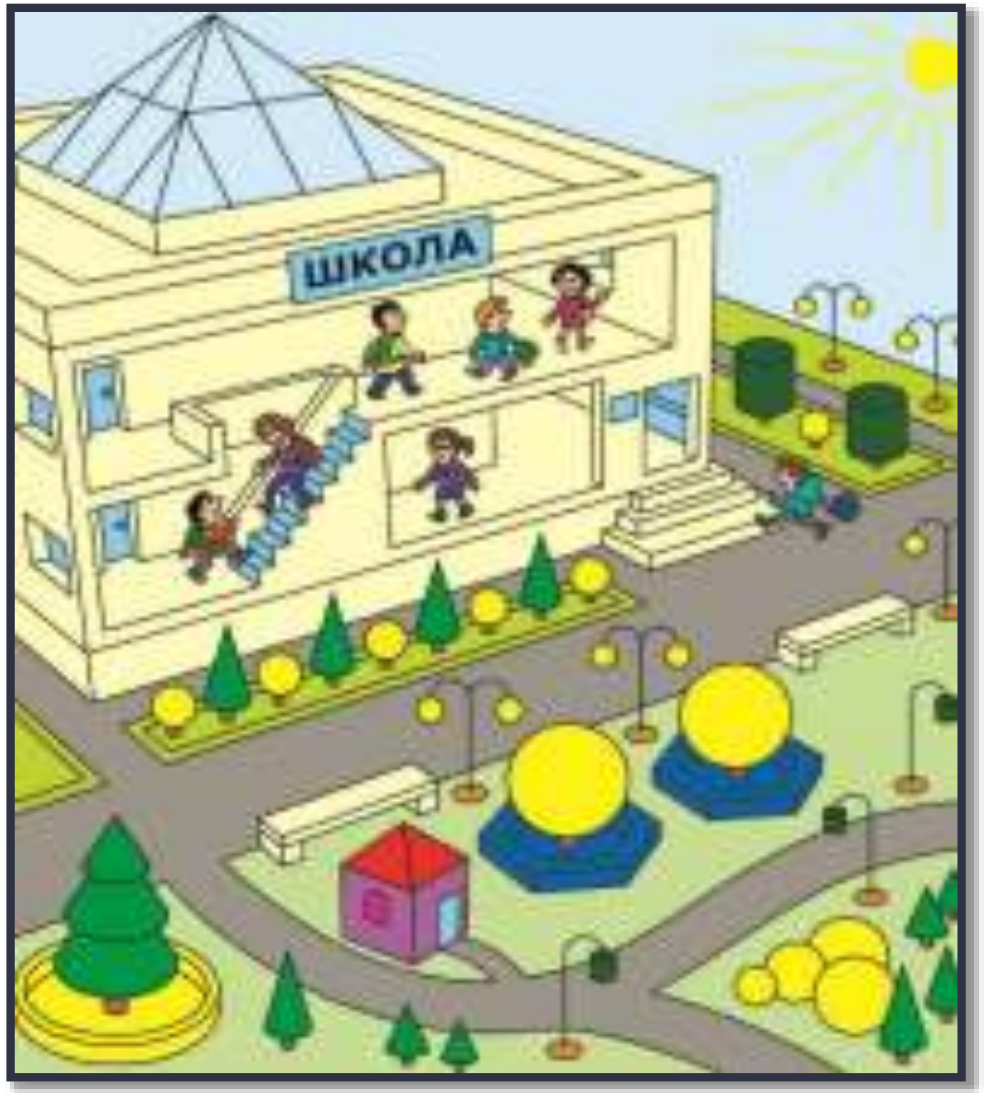

Зошит.
Сторінка
2

Сьогодні
29.07.2022

Завдання 1. Опиши, що ти бачиш на малюнку.

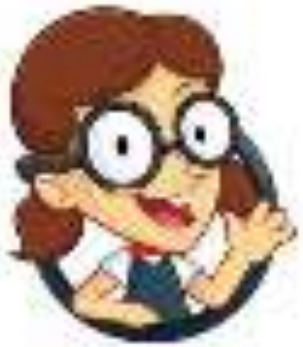

Ліхтарі

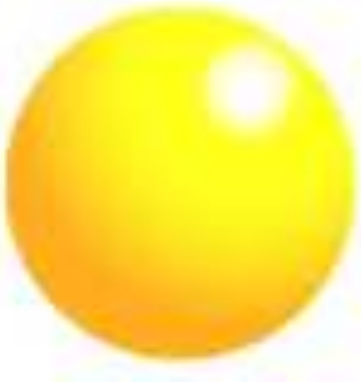

Куля

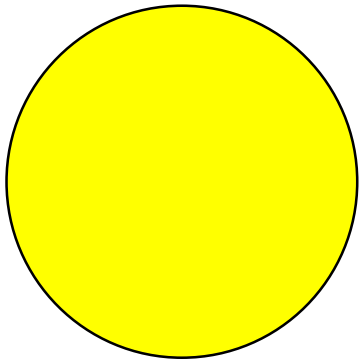

Круг

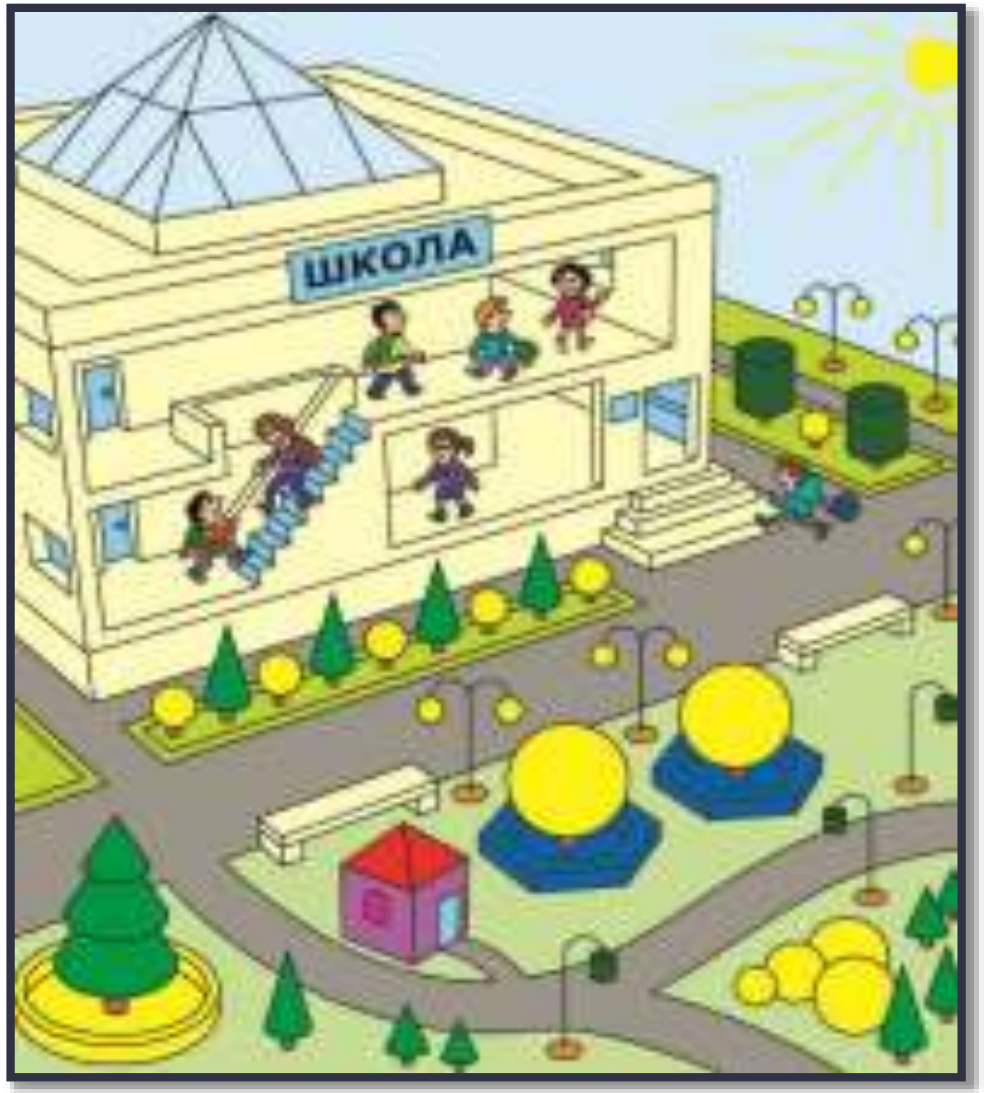

Зошит.
Сторінка
2

Сьогодні
29.07.2022

Завдання 1. Опиши, що ти бачиш на малюнку.

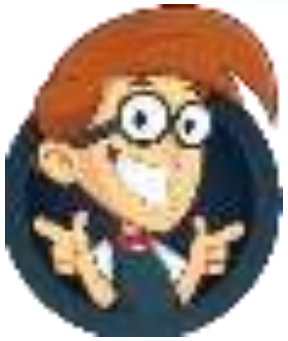

Маленький будиночок з дахом

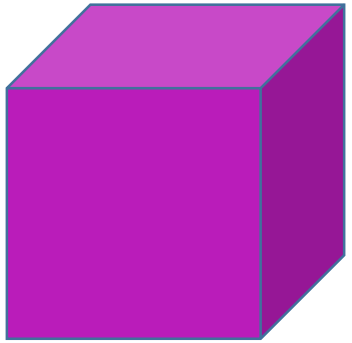

Куб

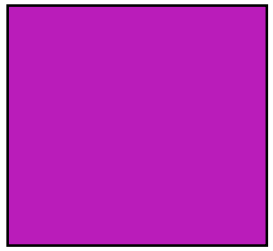

Квадрат

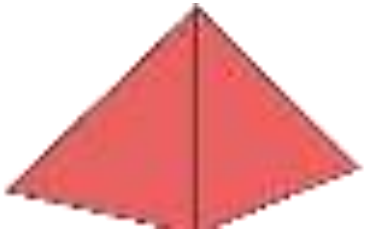

Піраміда

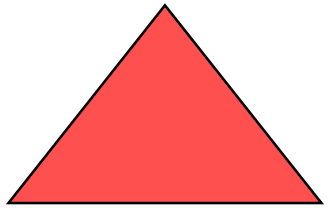

Трикутник

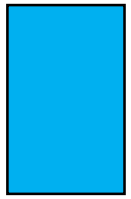

Прямокутник

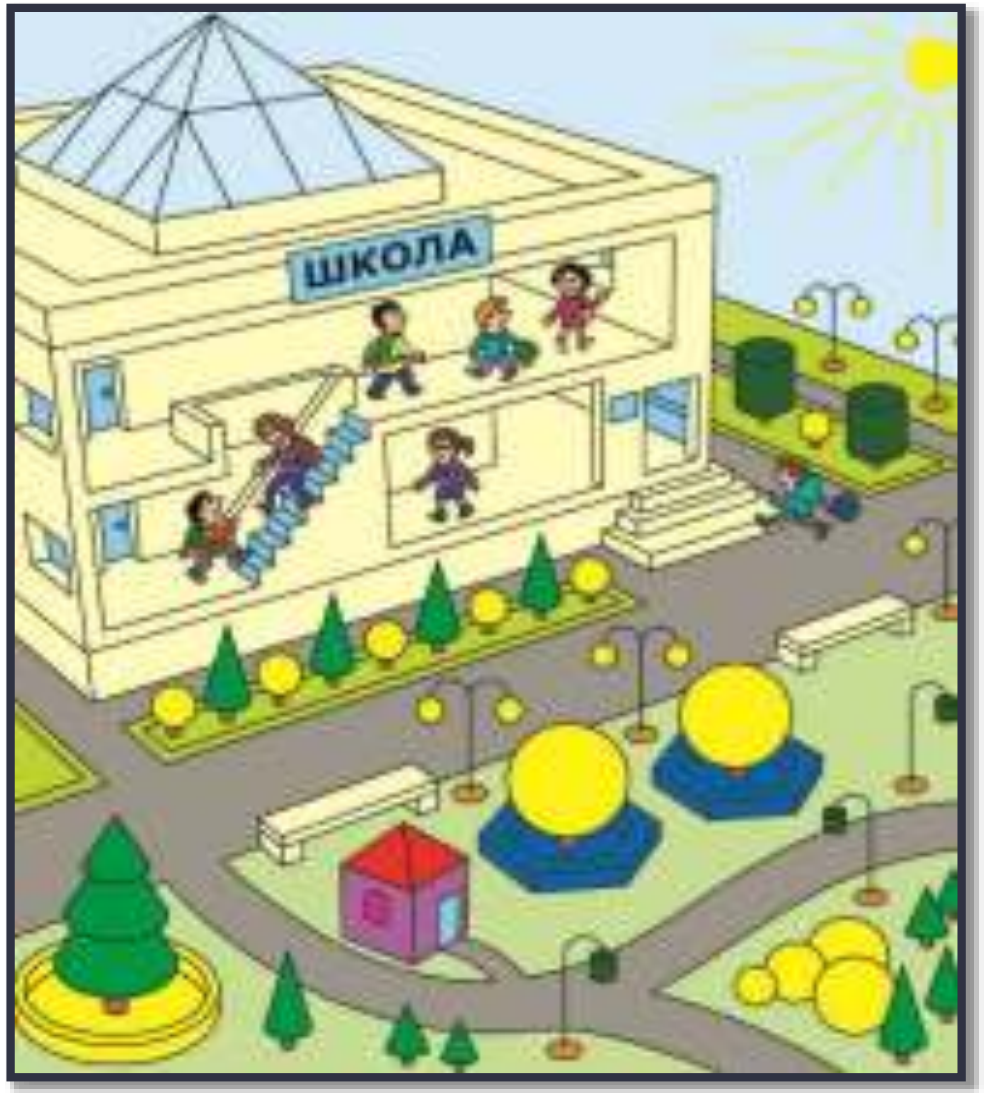

Зошит.
Сторінка
2

Сьогодні
29.07.2022

Завдання 1. Опиши, що ти бачиш на малюнку. Розглядаємо клумби на подвір'ї школи.

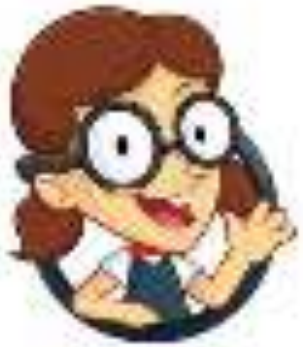

Ялинку оточує клумба у вигляді круга

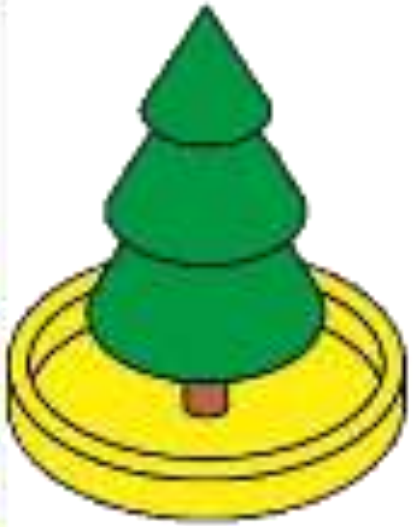

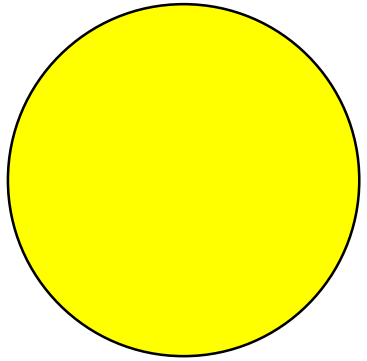

Круг

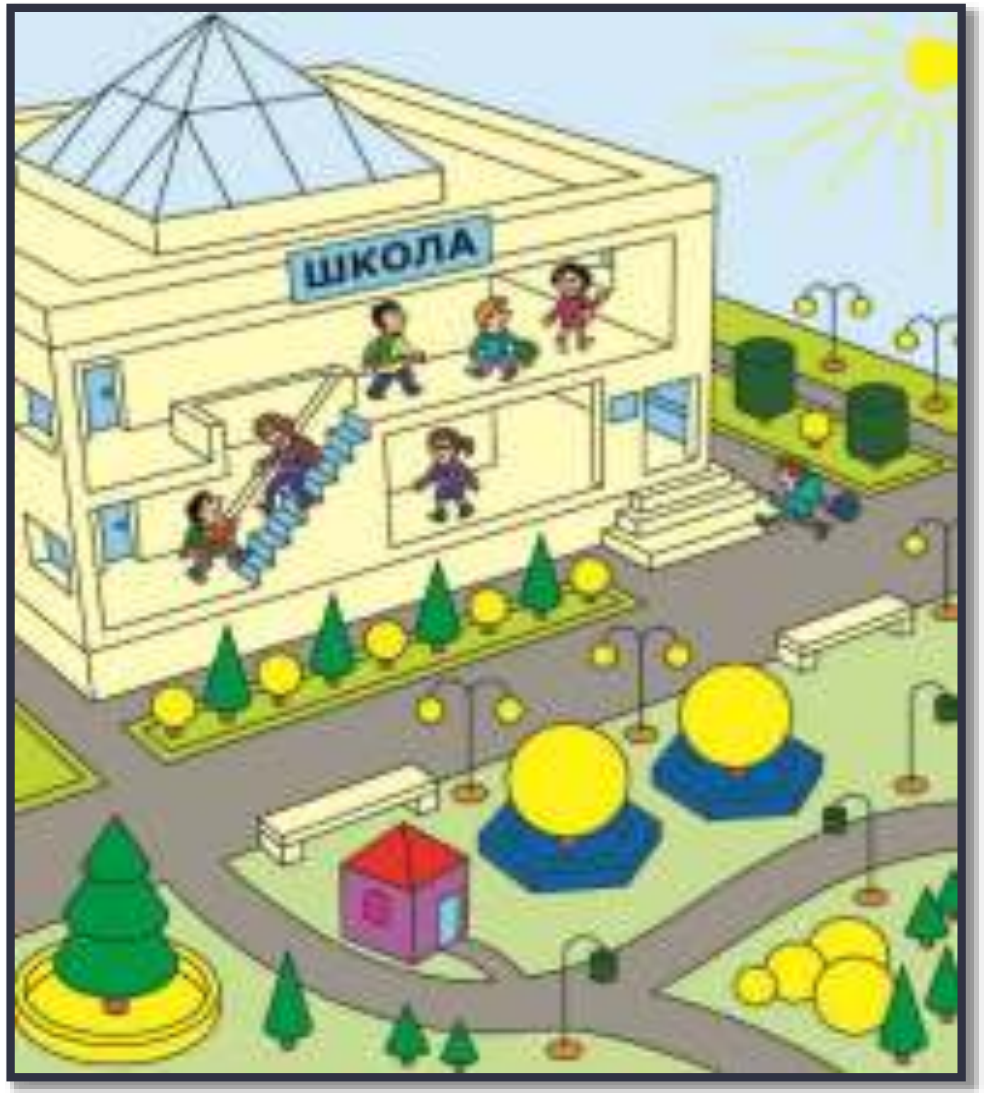

Зошит.
Сторінка
2

Сьогодні
29.07.2022

Завдання 1. Опиши, що ти бачиш на малюнку. Розглядаємо клумби на подвір'ї школи.

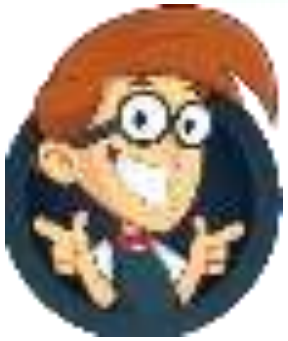

Великі ліхтарі оточені шестикутними майданчиками

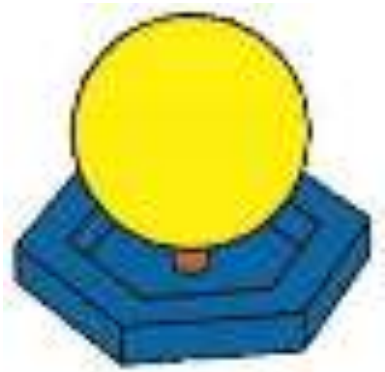

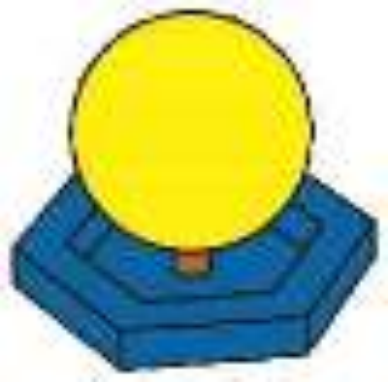

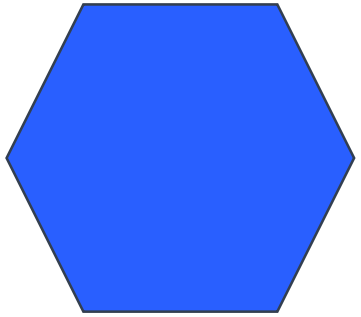

Шестикутник

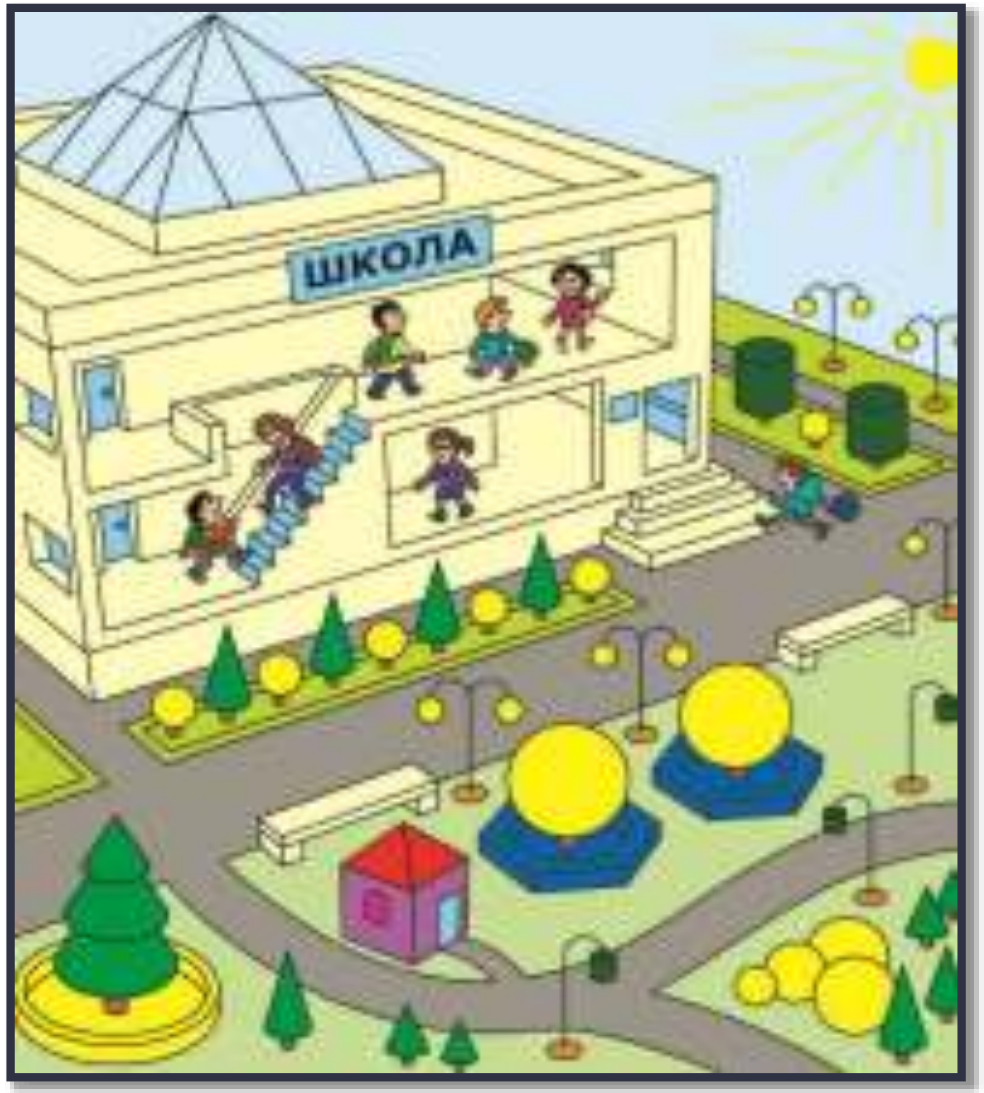

Зошит.
Сторінка
2

Сьогодні
29.07.2022

Завдання 1.

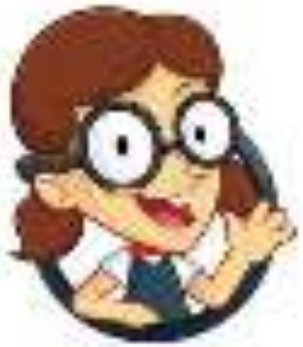

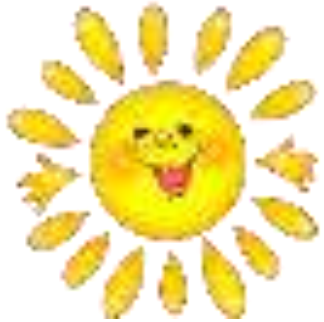

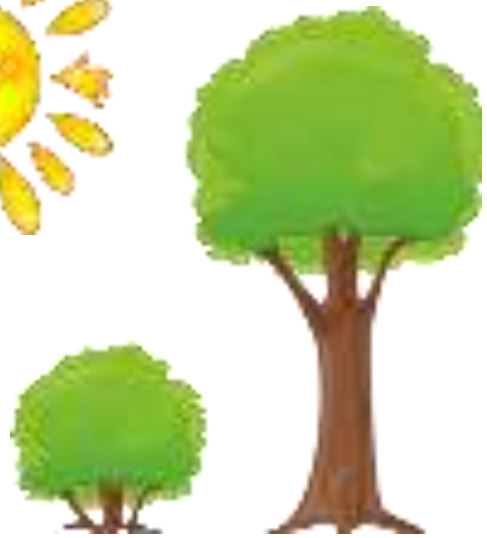

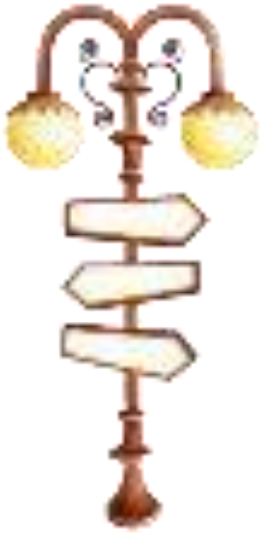

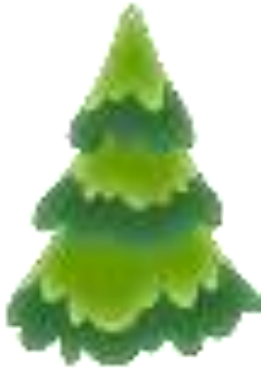

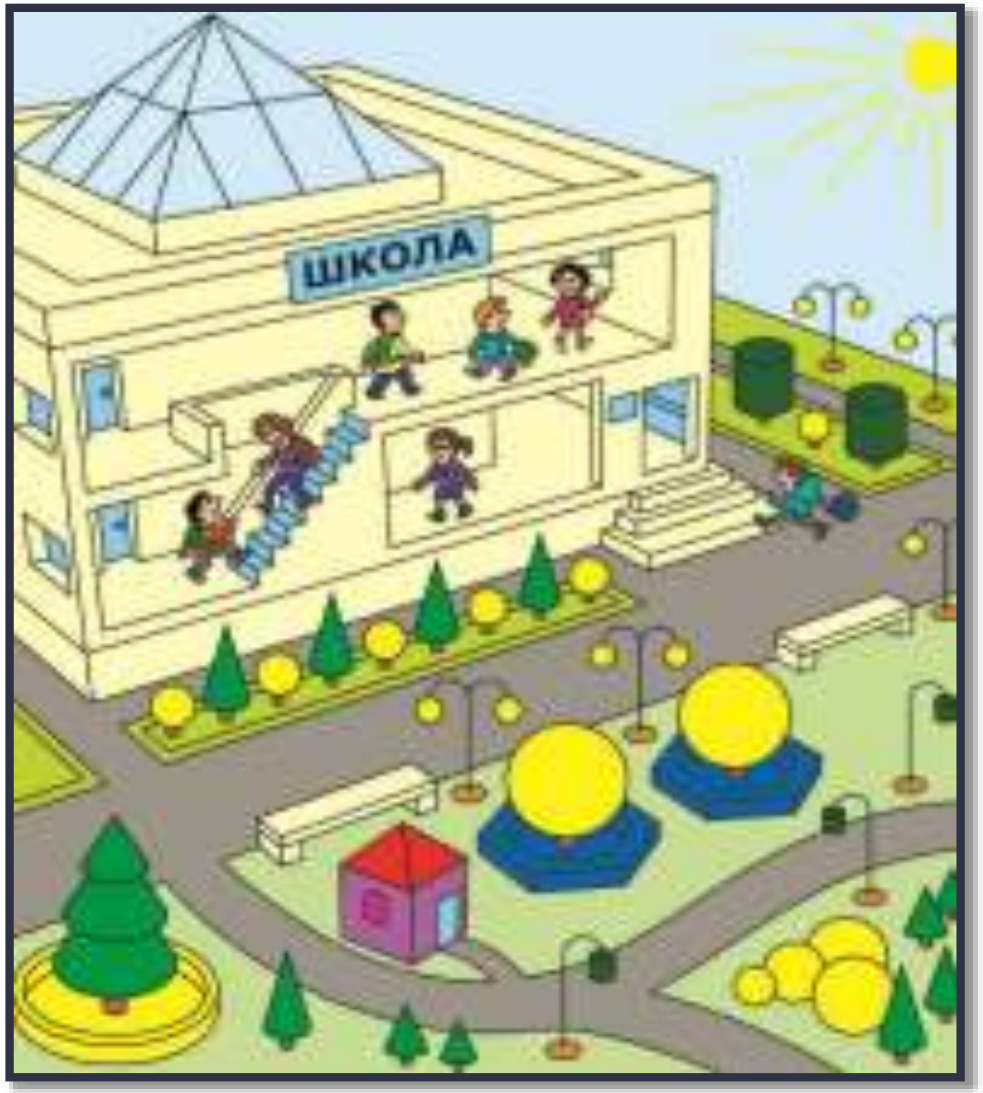

Опиши, що ти бачиш на малюнку.

Що ти бачиш праворуч від входу в школу? Ліворуч?

Зошит.
Сторінка
2

Сьогодні
29.07.2022

Завдання 1. Опиши, що ти бачиш на малюнку.

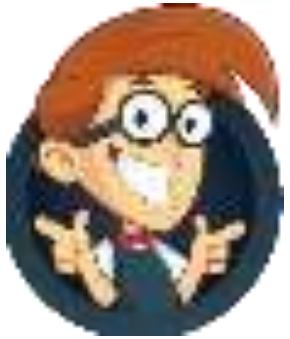

Кого або що ти бачиш під дахом школи? Над першим поверхом? На першому поверсі?

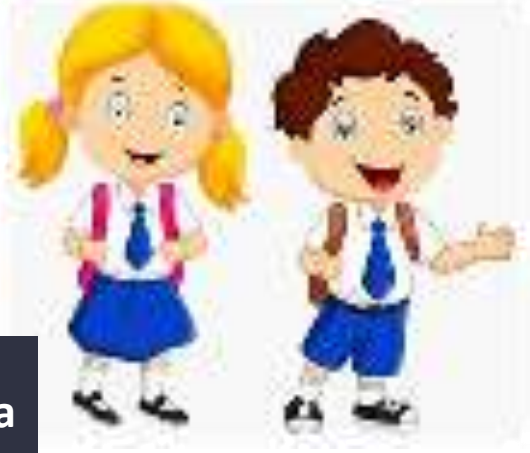

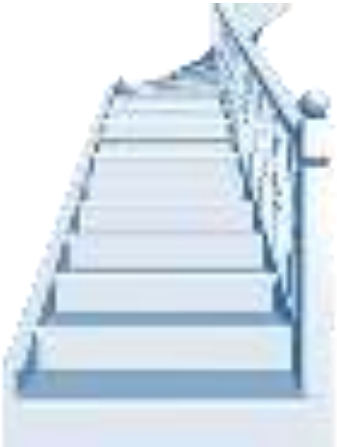

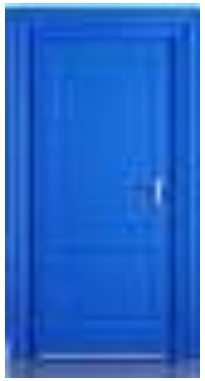

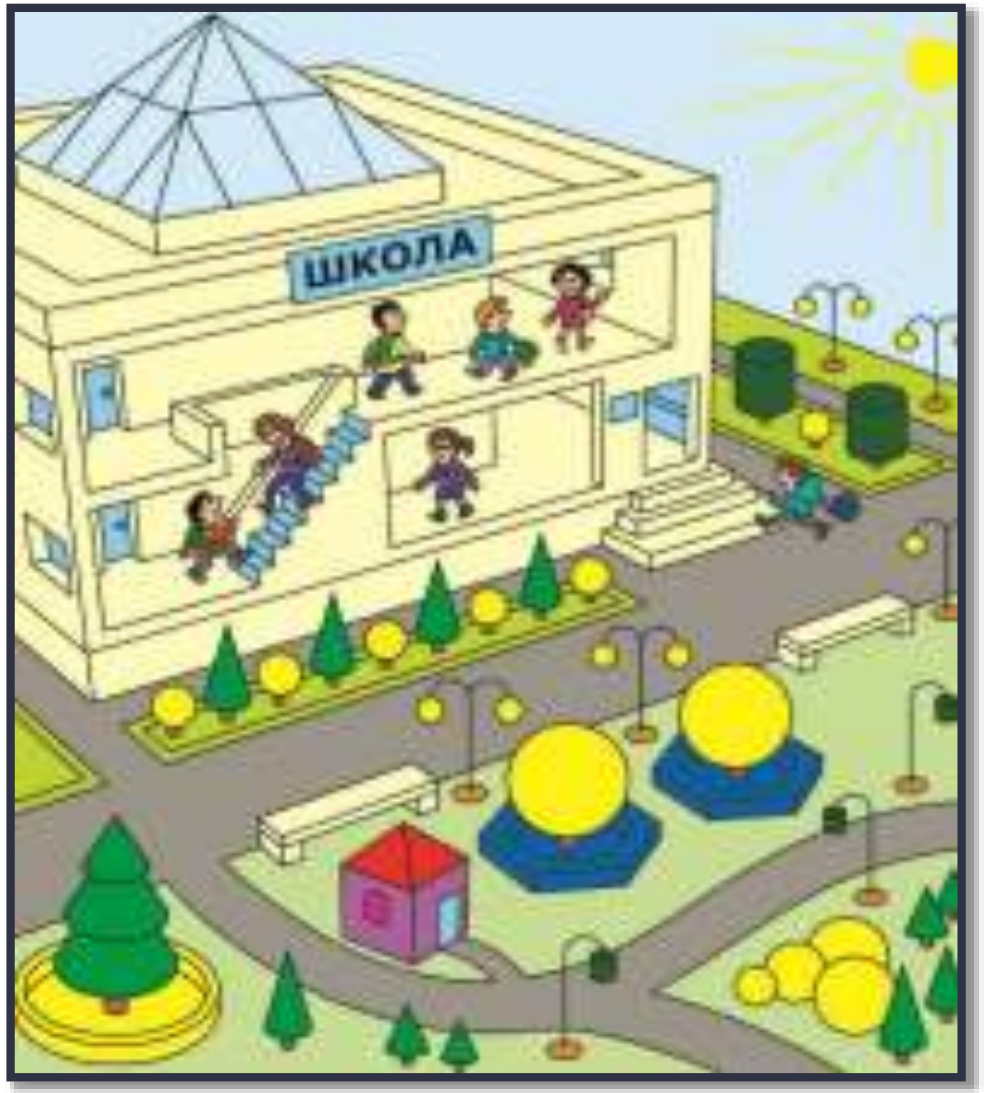

Зошит.
Сторінка
2

Сьогодні
29.07.2022

Завдання 1. Опиши, що ти бачиш на малюнку.

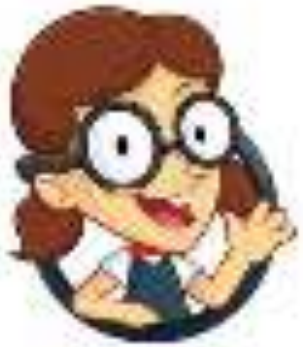

Відшукай на малюнку лави. Що ти бачиш між лавами?

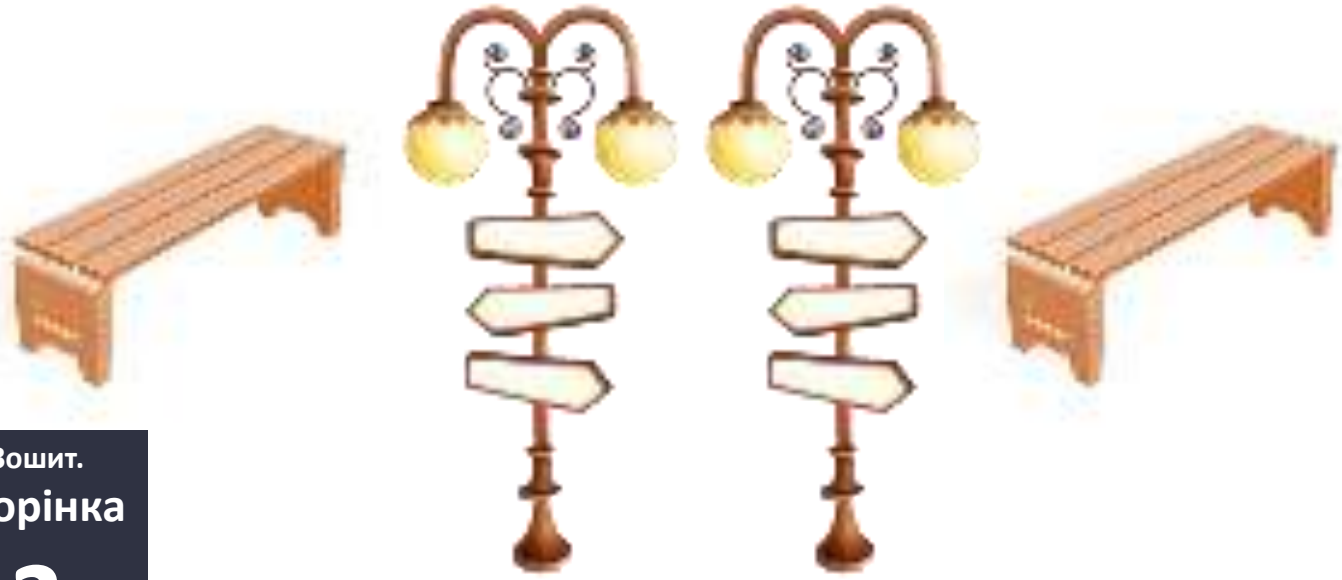

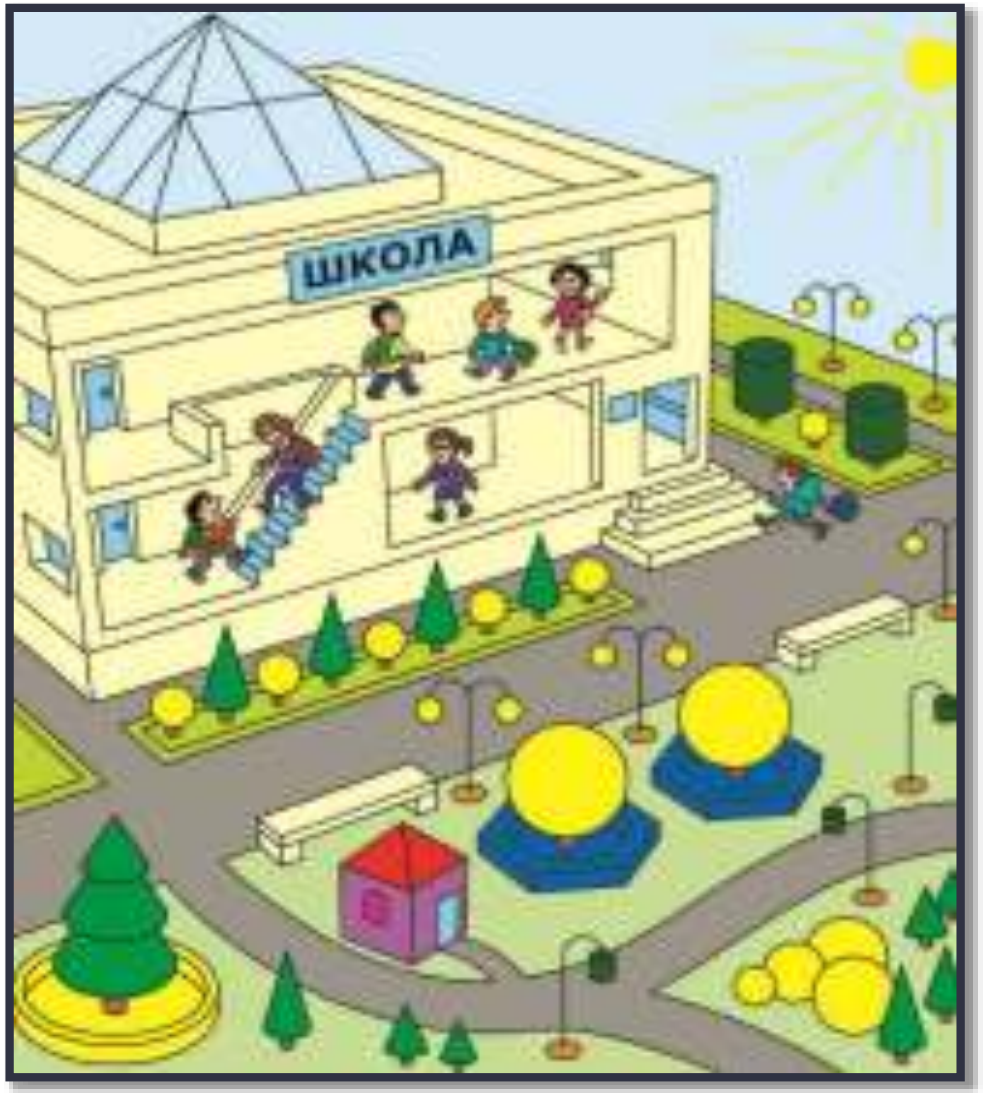

Зошит.
Сторінка
2

Сьогодні
29.07.2022

Завдання 1.

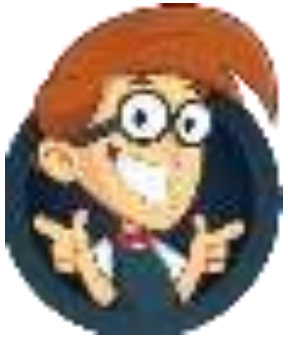

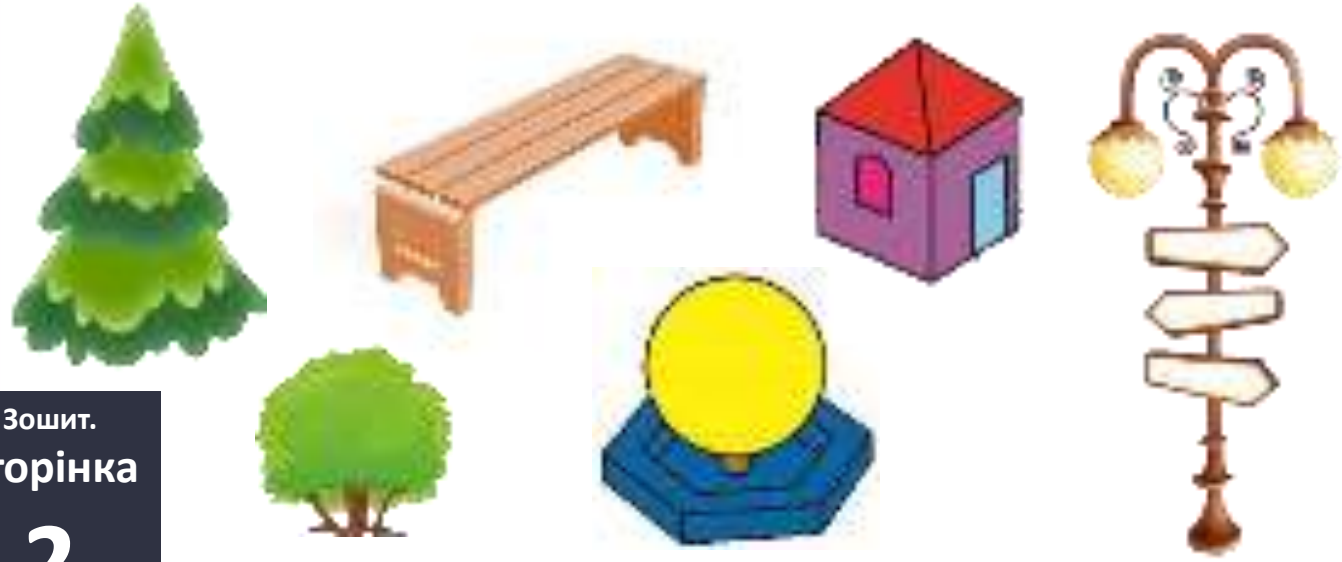

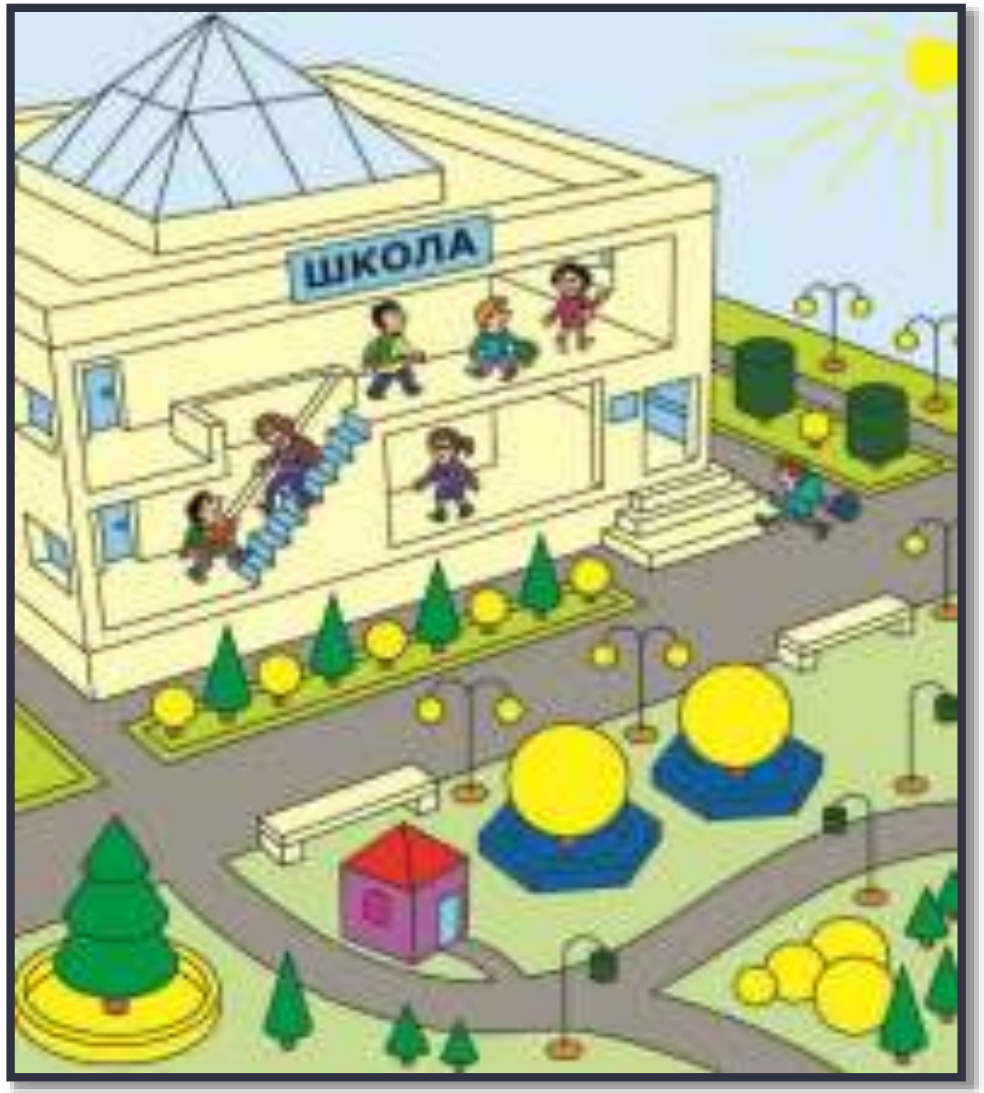

Опиши, що ти бачиш на малюнку. Кого або що ти бачиш:

- попереду від будівлі?
- позаду хлопчика , який заходить до школи?
- по центру даху школи?
- у шкільному дворі ?

Зошит.
Сторінка
2

Сьогодні
29.07.2022

Завдання 1.

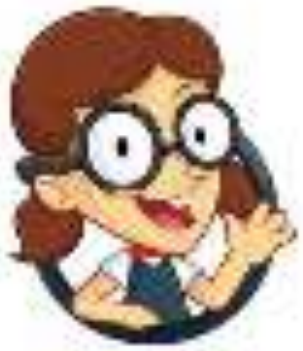

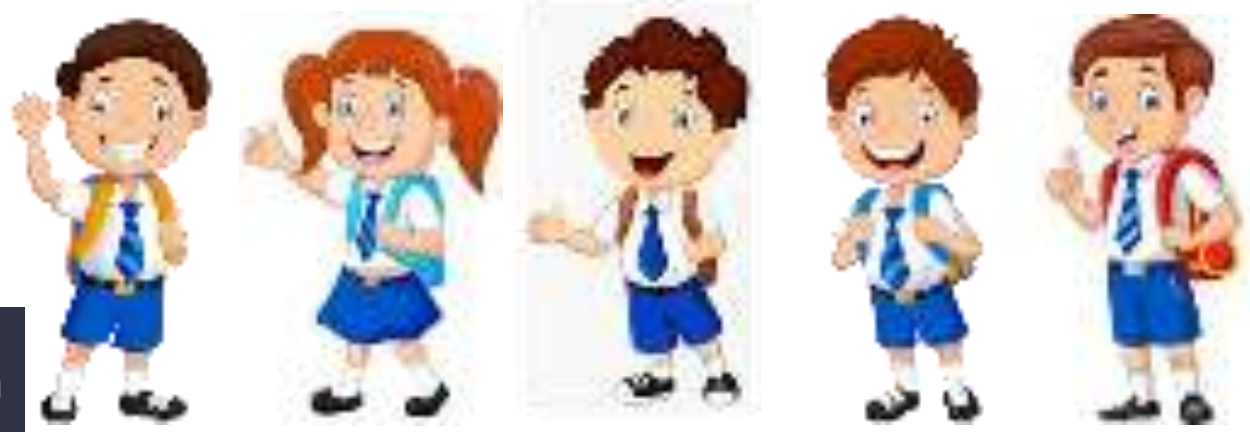

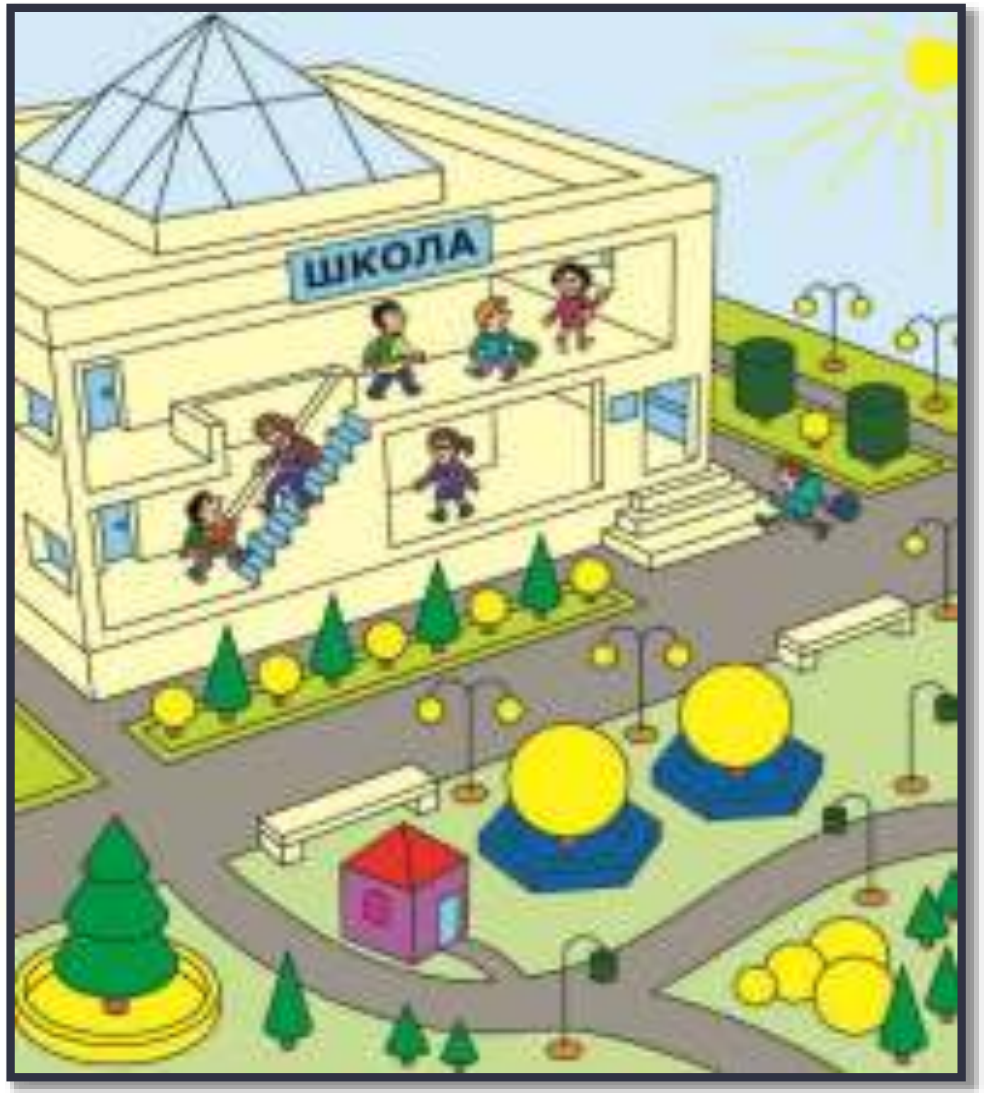

Опиши, що ти бачиш на малюнку.

Хто в будівлі школи йде зліва направо?
Справа наліво?
Хто йде сходами знизу вгору?
Згори вниз?

Зошит.
Сторінка
2

Сьогодні
29.07.2022

Рухлива вправа

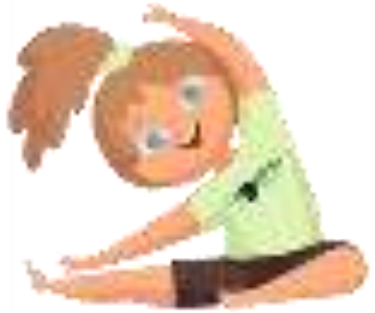
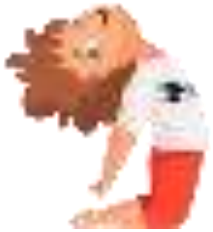
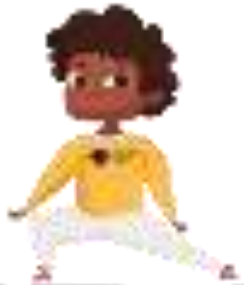
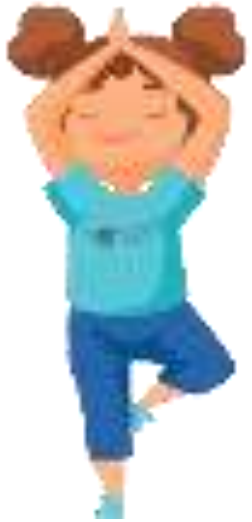

РУХЛИВА ВПРАВА

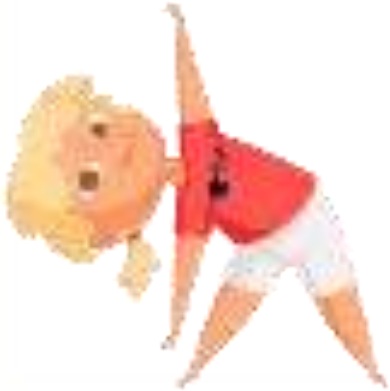
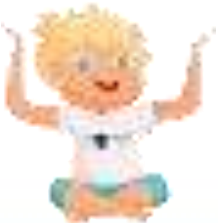
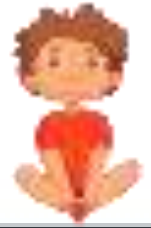
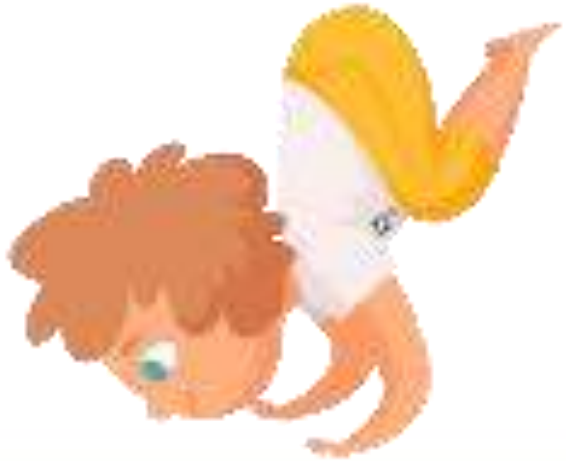

Сьогодні
29.07.2022

Завдання 2.

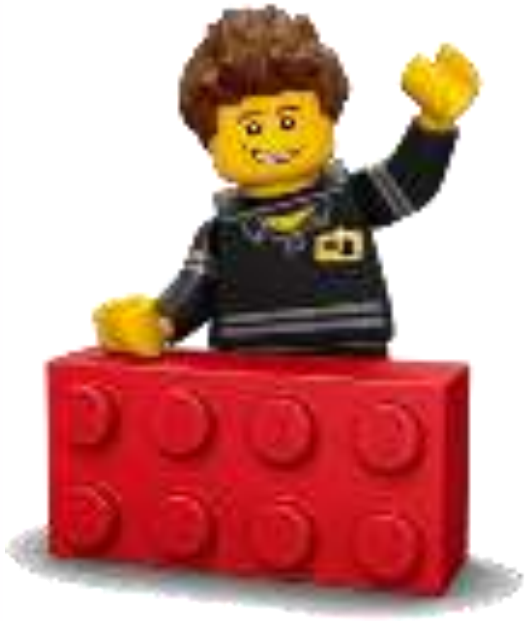

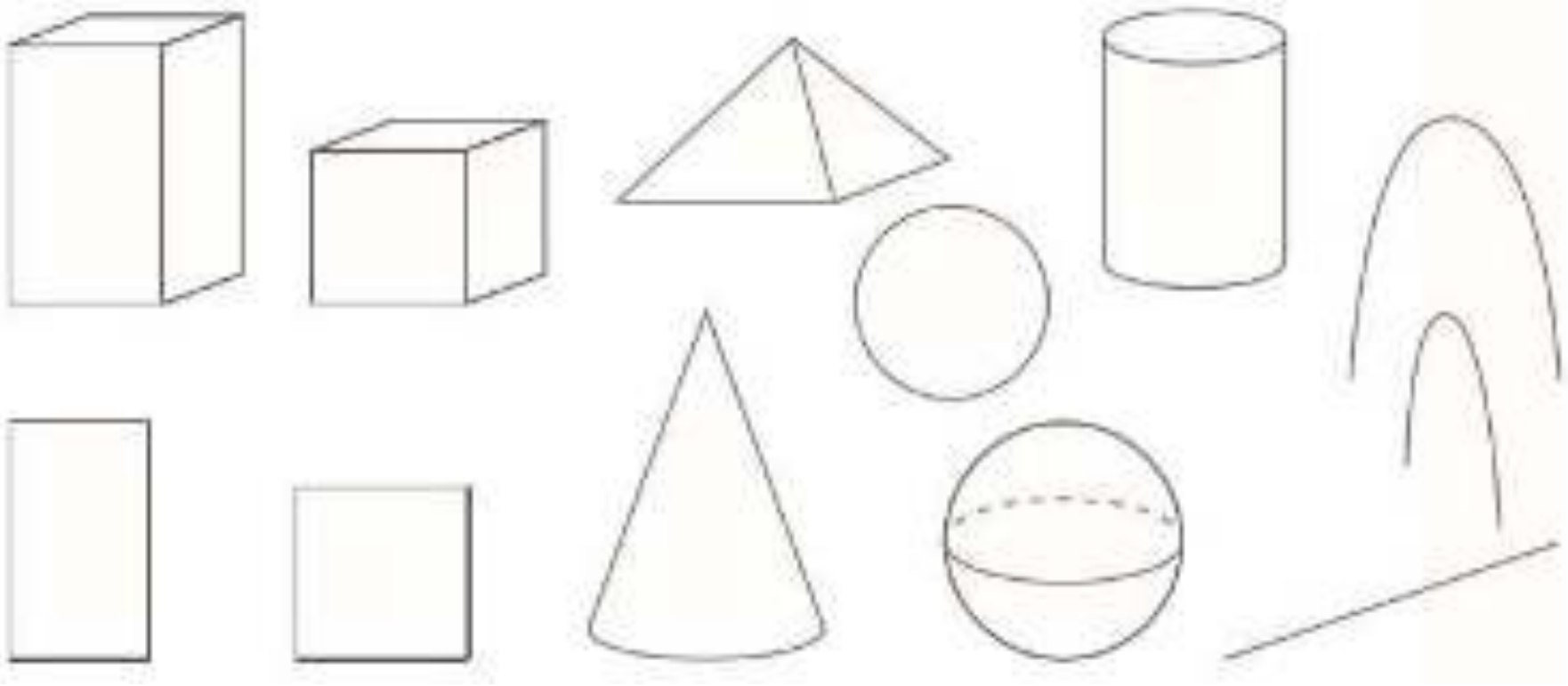

Знайди на малюнку предмети, схожі на подані геометричні фігури. Розфарбуй фігури відповідно до кольорів цих предметів. Назви відомі тобі фігури.

Зошит.
Сторінка
3

Сьогодні
29.07.2022

Завдання 2.

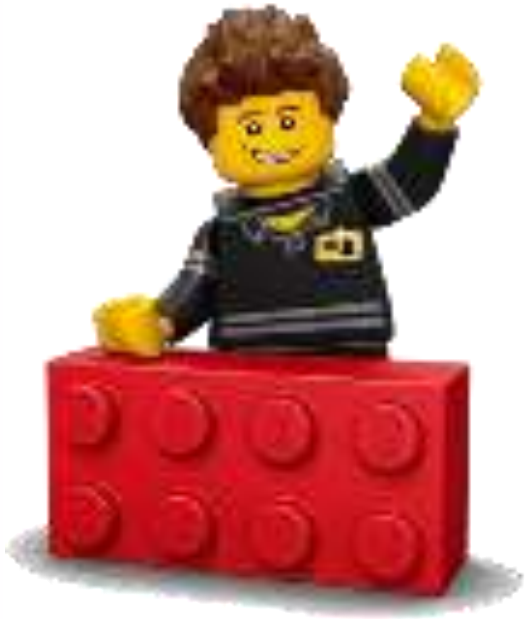

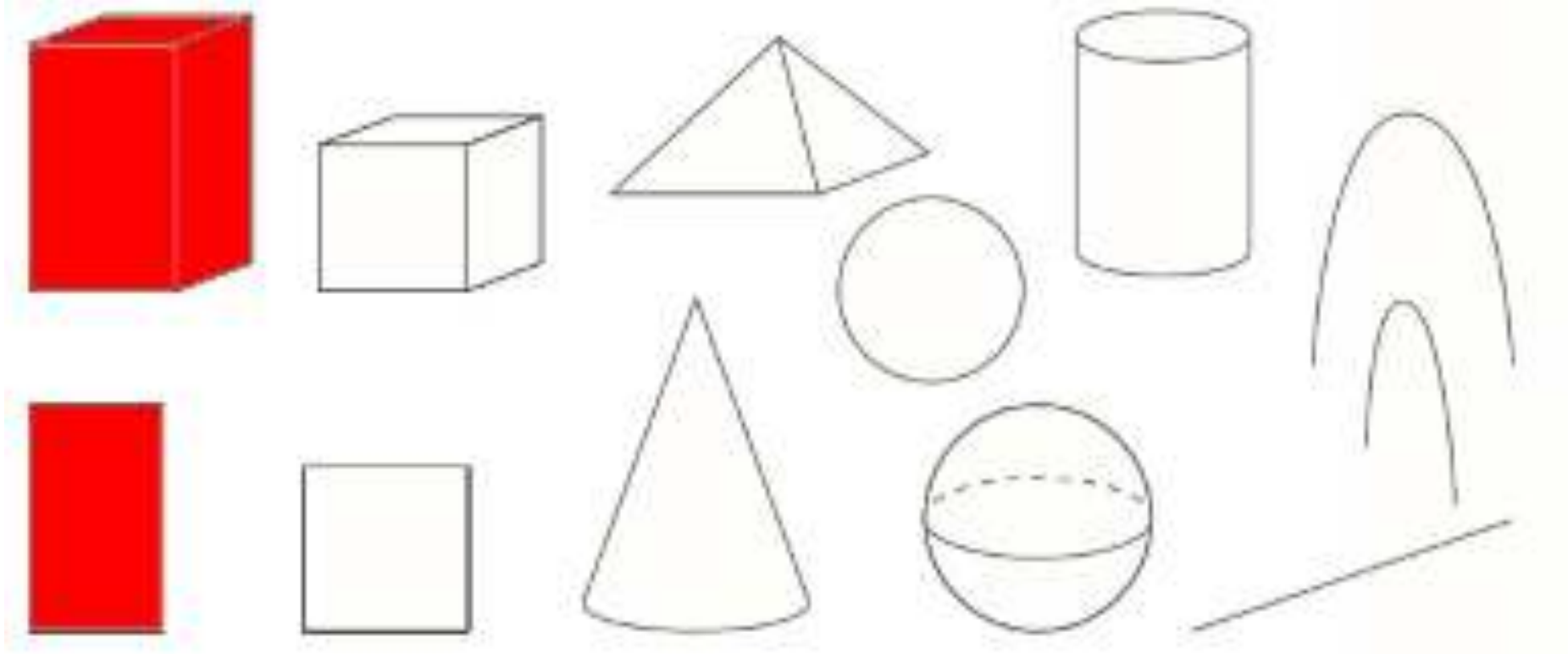

Знайди на малюнку предмети, схожі на подані геометричні фігури. Розфарбуй фігури відповідно до кольорів цих предметів. Назви відомі тобі фігури.

Зошит.
Сторінка
3

Сьогодні
29.07.2022

Завдання 2.

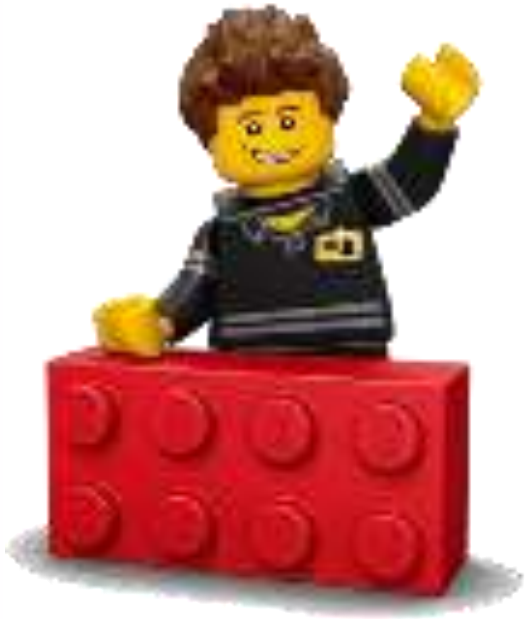

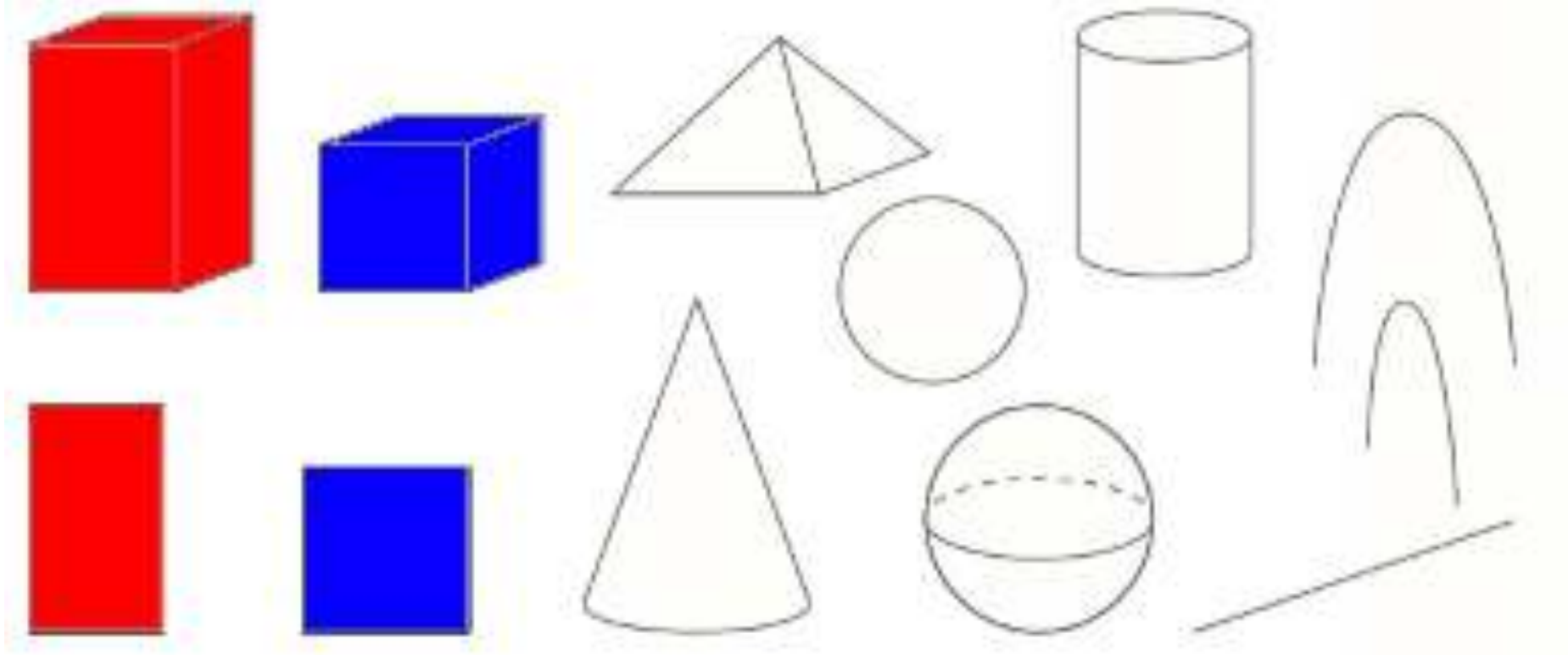

Знайди на малюнку предмети, схожі на подані геометричні фігури. Розфарбуй фігури відповідно до кольорів цих предметів. Назви відомі тобі фігури.

Зошит.
Сторінка
3

Сьогодні
29.07.2022

Завдання 2.

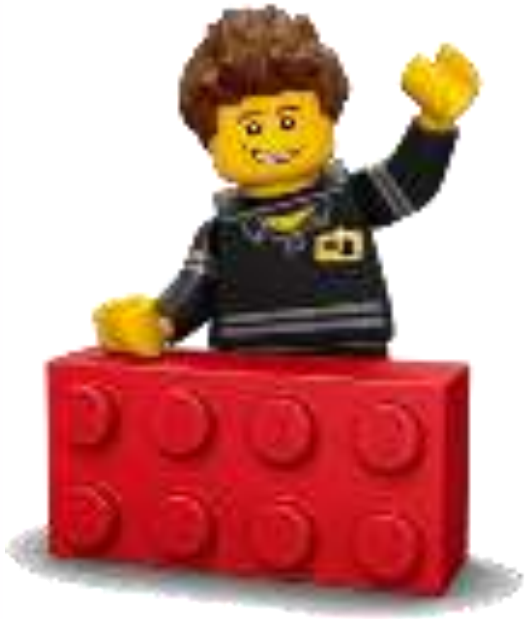

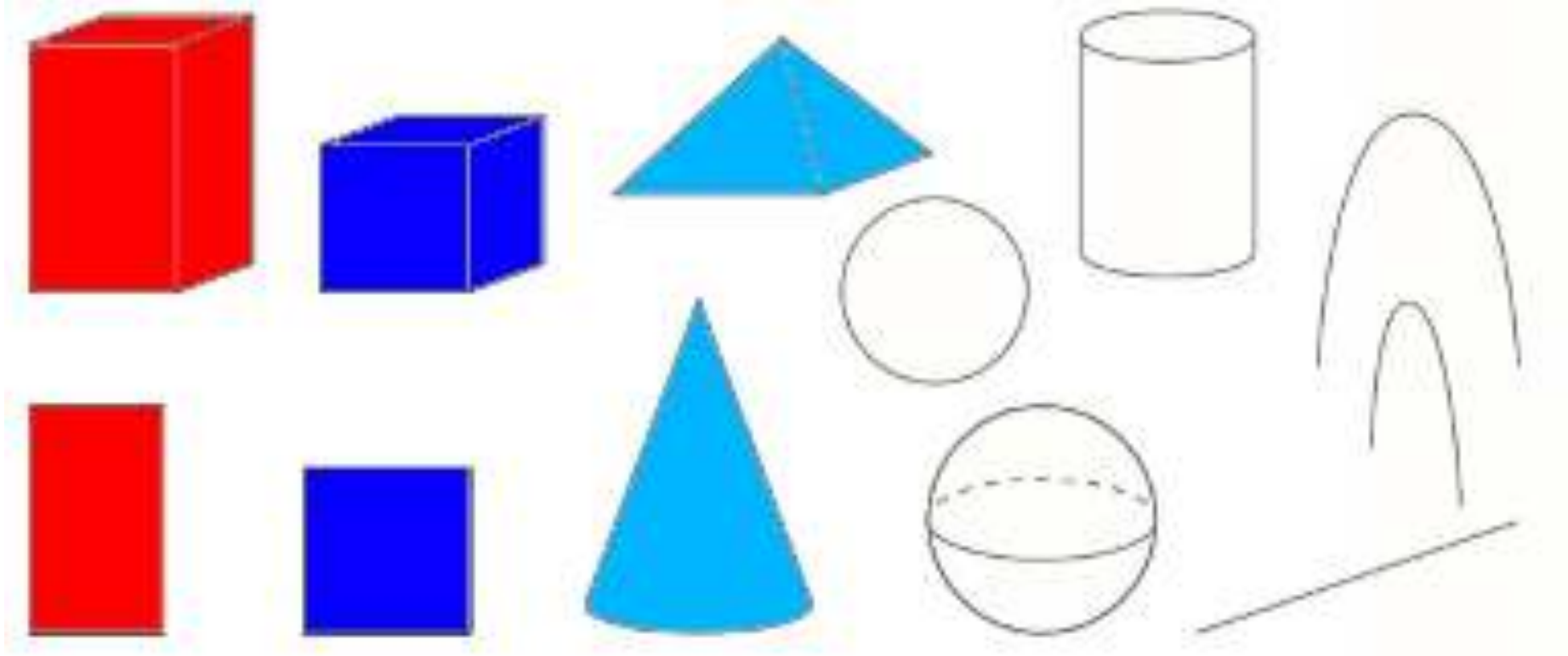

Знайди на малюнку предмети, схожі на подані геометричні фігури. Розфарбуй фігури відповідно до кольорів цих предметів. Назви відомі тобі фігури.

Зошит.
Сторінка
3

Сьогодні
29.07.2022

Завдання 2.

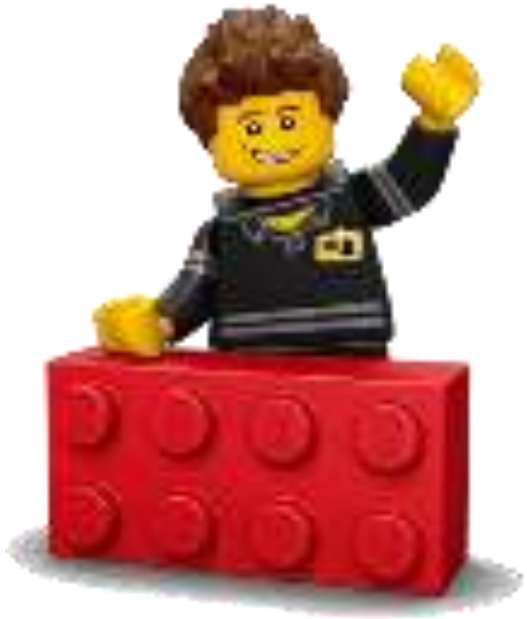

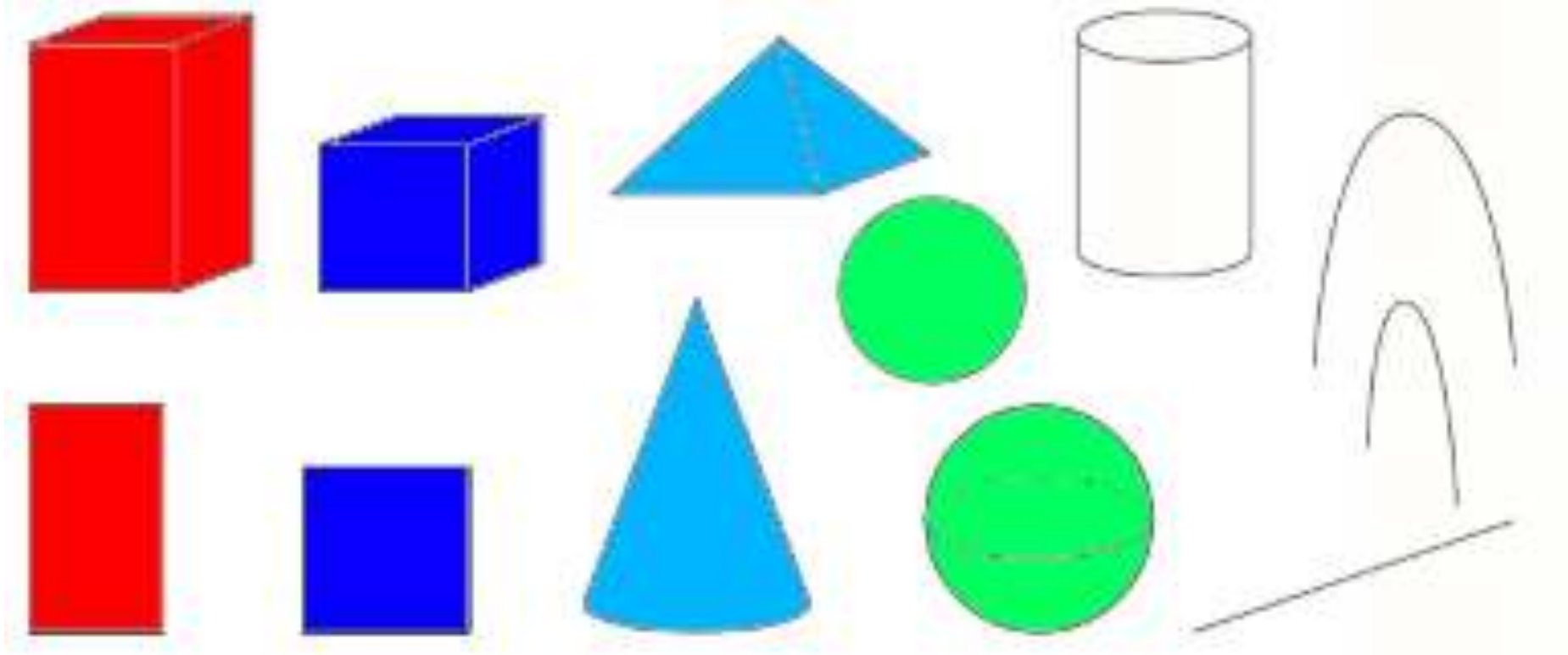

Знайди на малюнку предмети, схожі на подані геометричні фігури. Розфарбуй фігури відповідно до кольорів цих предметів. Назви відомі тобі фігури.

Зошит.
Сторінка
3

Сьогодні
29.07.2022

Настанова вчителя. Сиди правильно

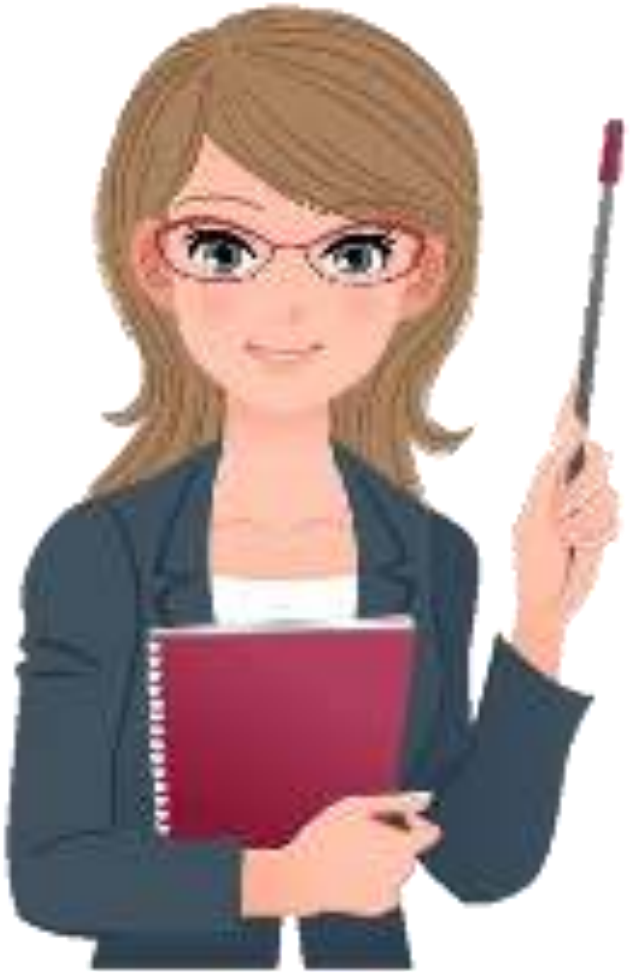

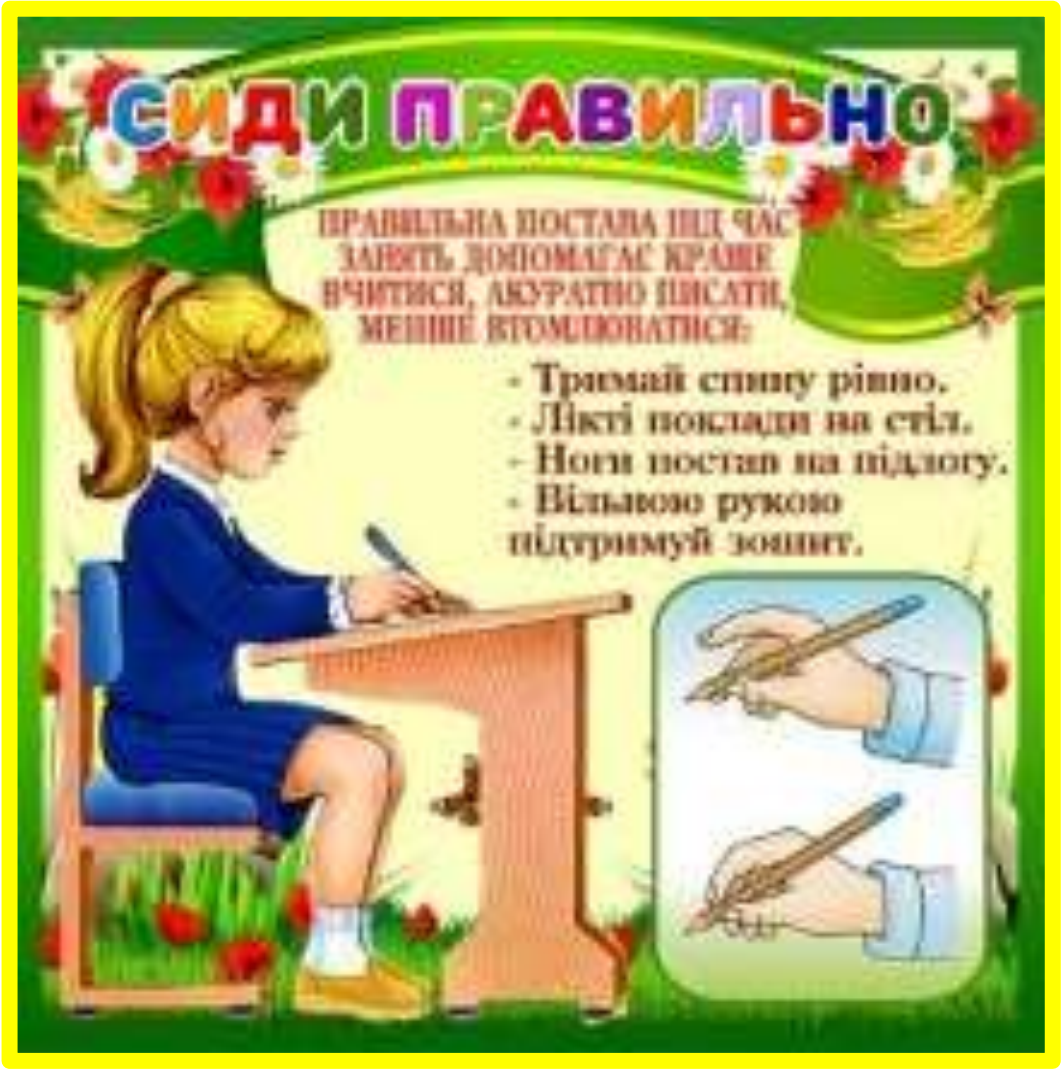

Сьогодні
29.07.2022

Завдання 3.

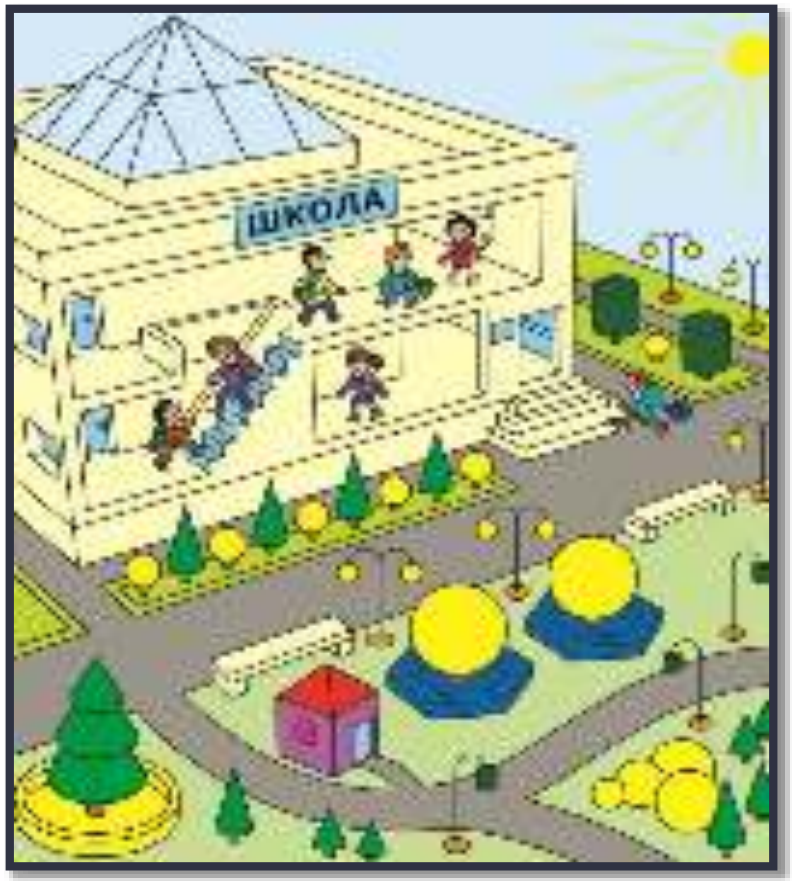

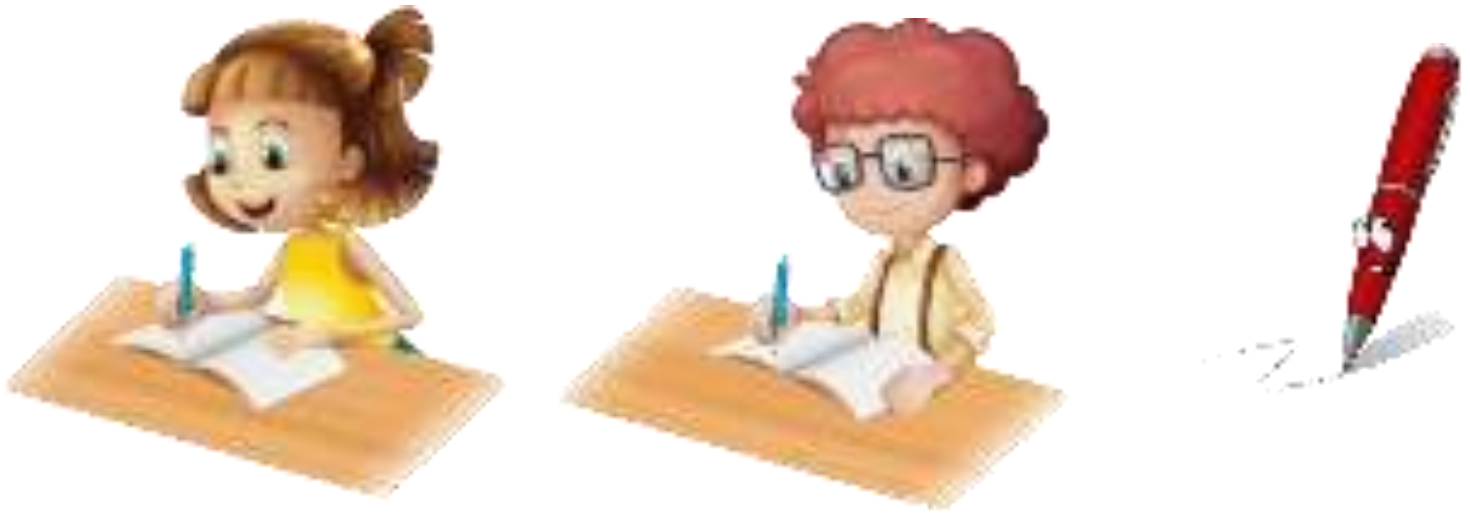

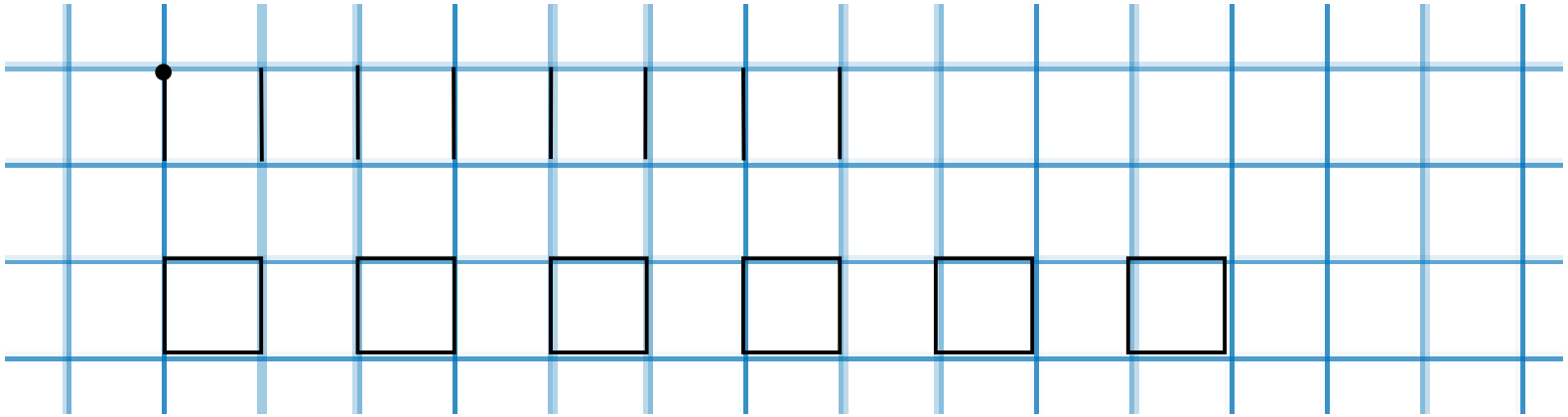

Тренувальні вправи. Намалюй стільки паличок, скільки ліхтарів поряд із будівлею. Обведи стільки клітинок, скільки дітей у школі.

Зошит.
Сторінка
3

Сьогодні
29.07.2022

Завдання 4.

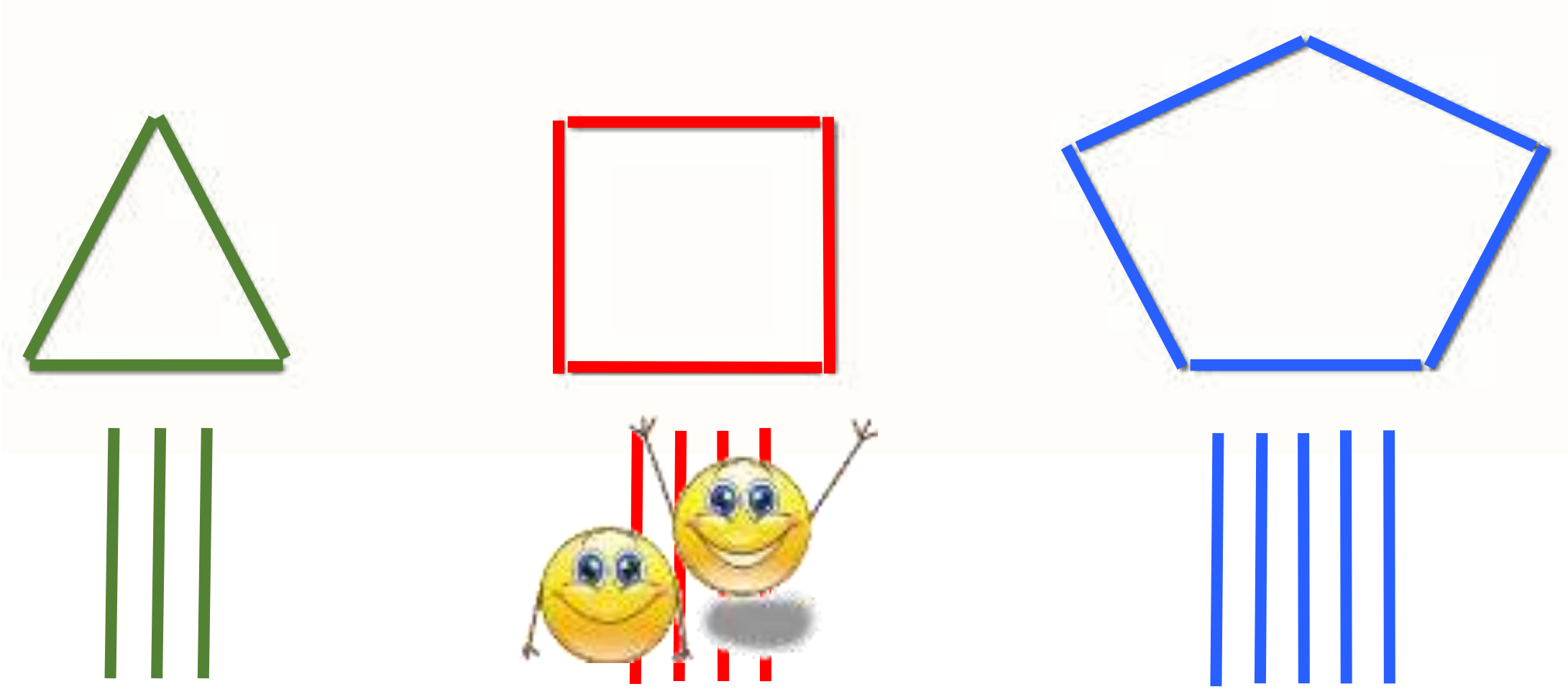

Розглянь малюнок. Склади із паличок такі самі многокутники. Визнач, скільки найменше треба взяти паличок, щоб побудувати трикутник; чотирикутник; п’ятикутник.

Зошит.
Сторінка
3

Сьогодні
29.07.2022

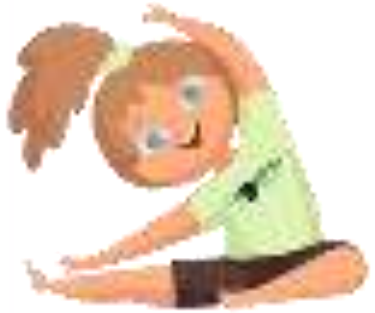

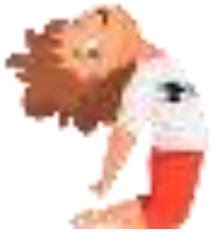

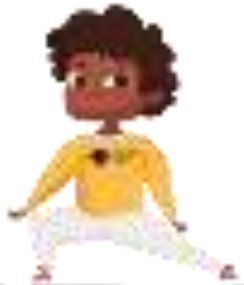

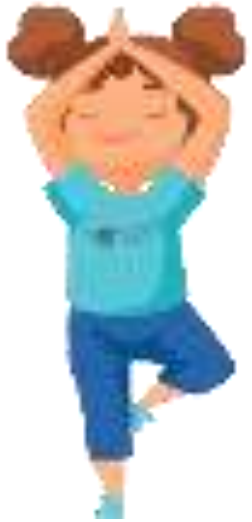

Рухлива вправа

РУХЛИВА ВПРАВА

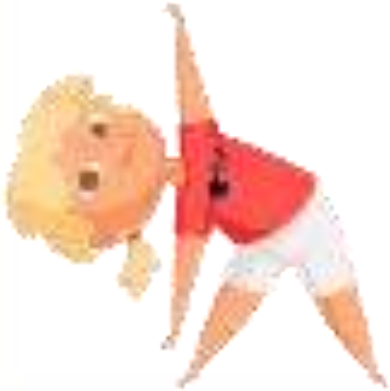
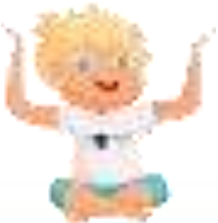
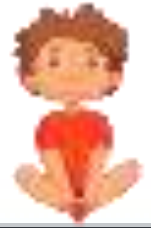
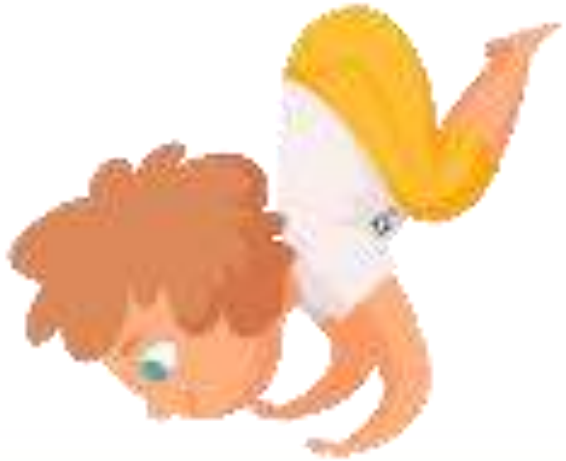

Сьогодні
29.07.2022

Завдання 1.

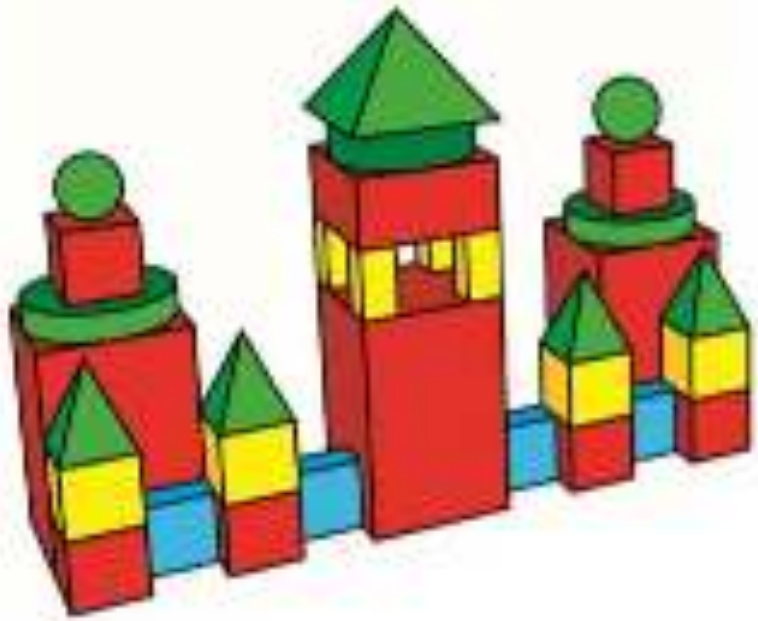

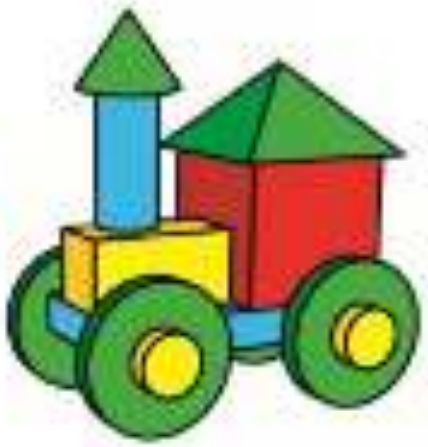

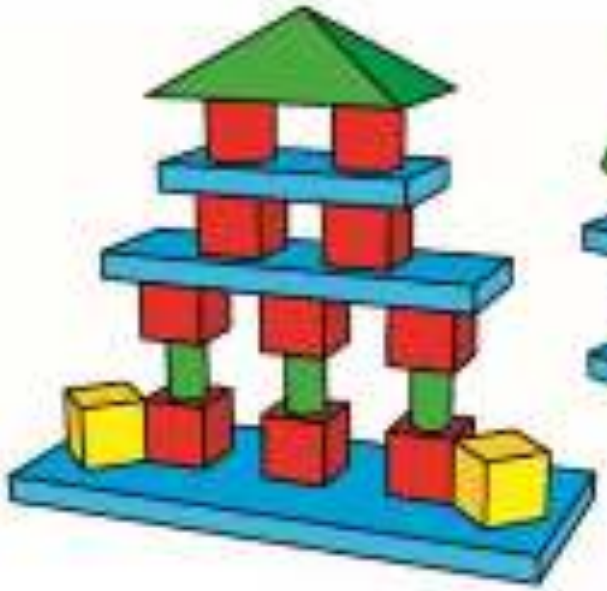

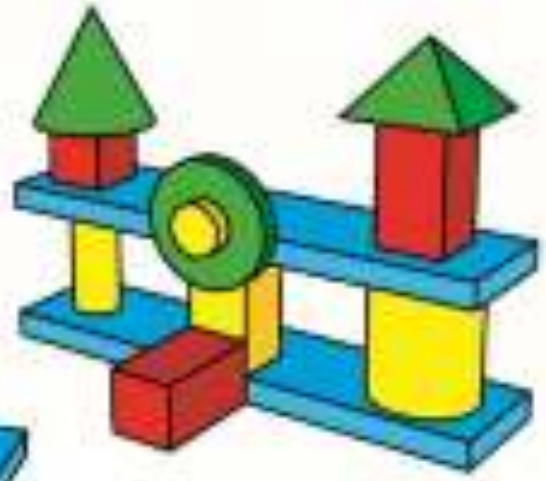

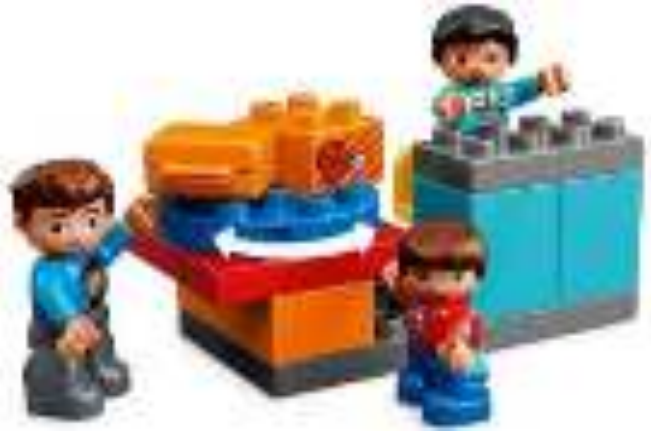

Назви геометричні фігури конструктора.

Підручник.
Сторінка
4

Сьогодні
29.07.2022

Завдання 2.

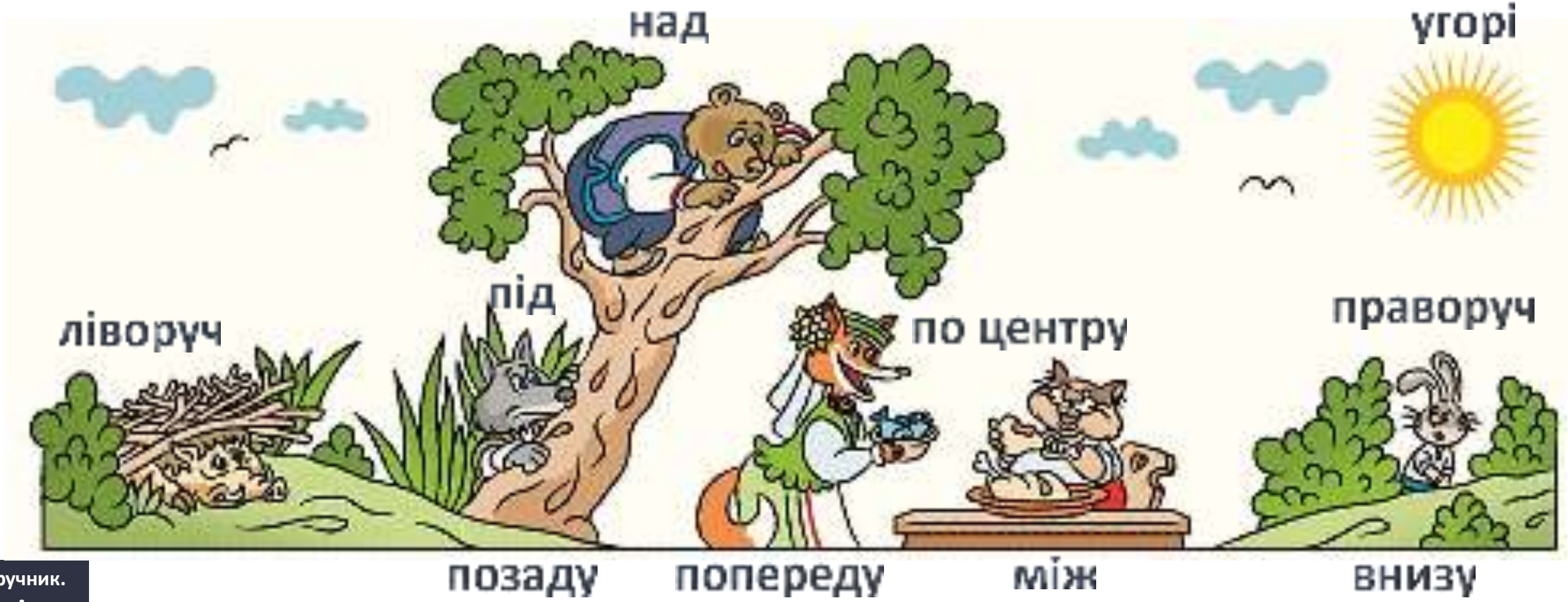

Розкажи, що ти бачиш на малюнку, використовуючи слова: над, під, між, угорі, внизу, по центру, попереду, позаду, ліворуч, праворуч.

Підручник.
Сторінка
4

Сьогодні
29.07.2022

Завдання 3.

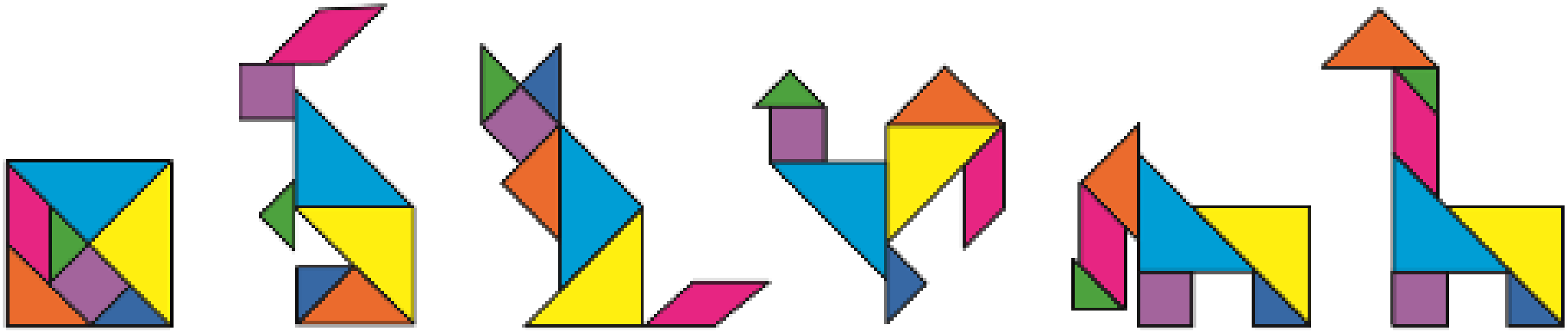

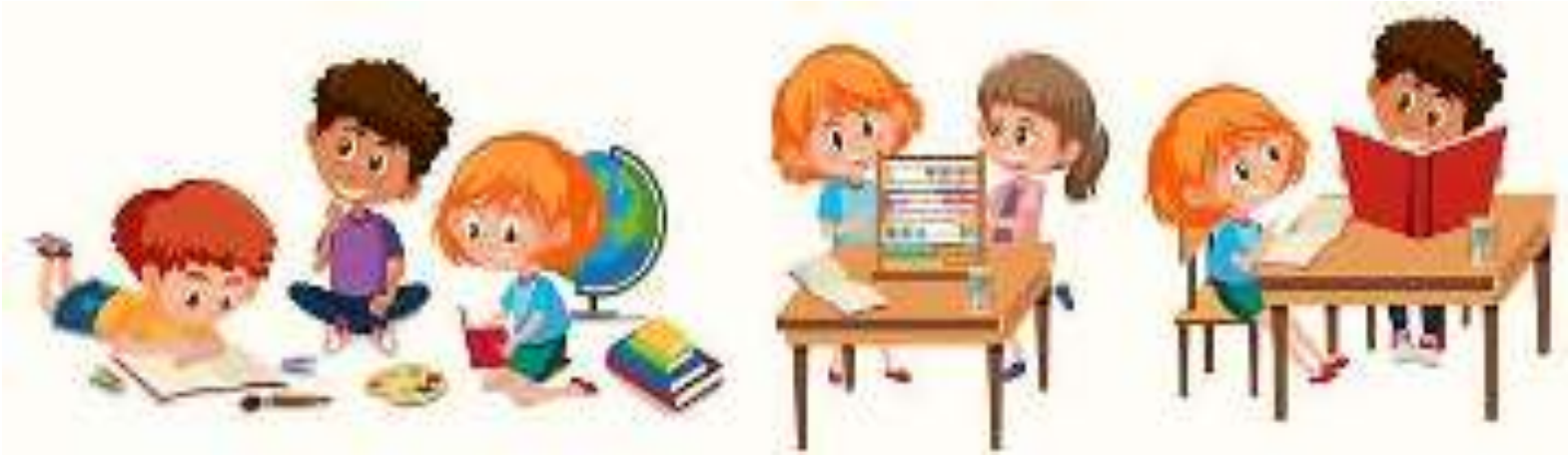

З яких фігур складено чотирикутник? Це іграшка — танграм. Вибери малюнок і назви фігури, з яких складено тварину. Спробуй скласти фігуру за зразком.

Підручник.
Сторінка
4

Сьогодні
29.07.2022

Online завдання

Відскануй QR-код або натисни жовтий круг!

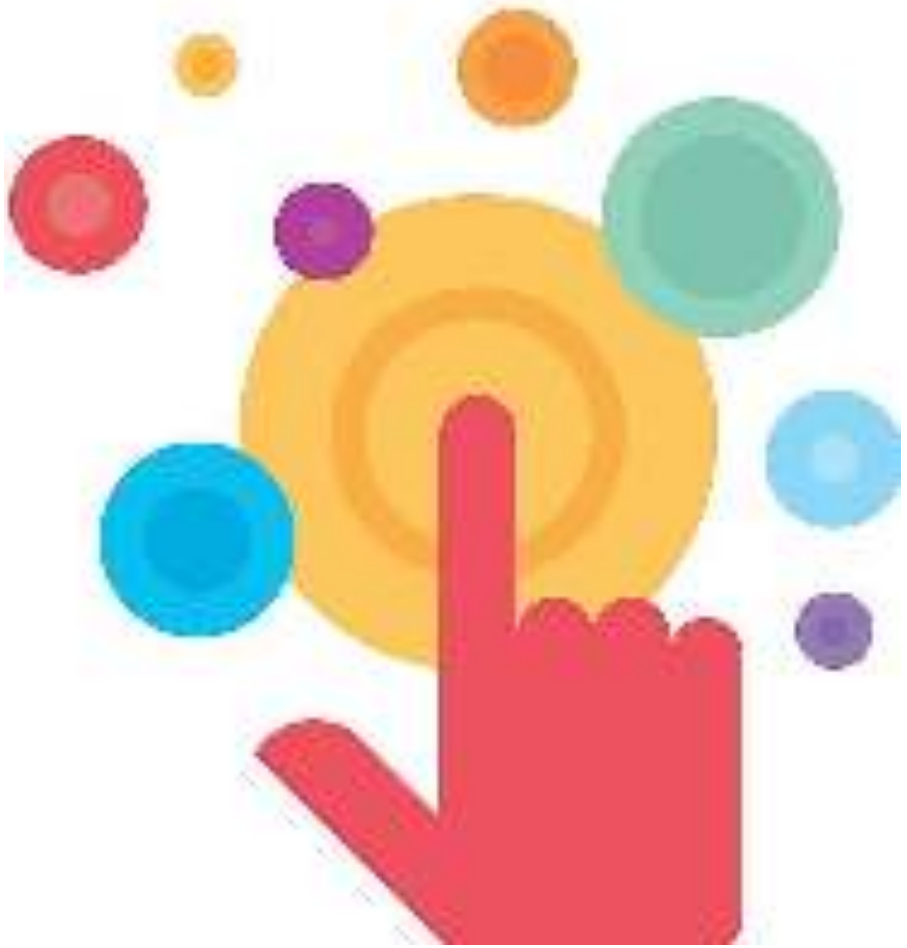

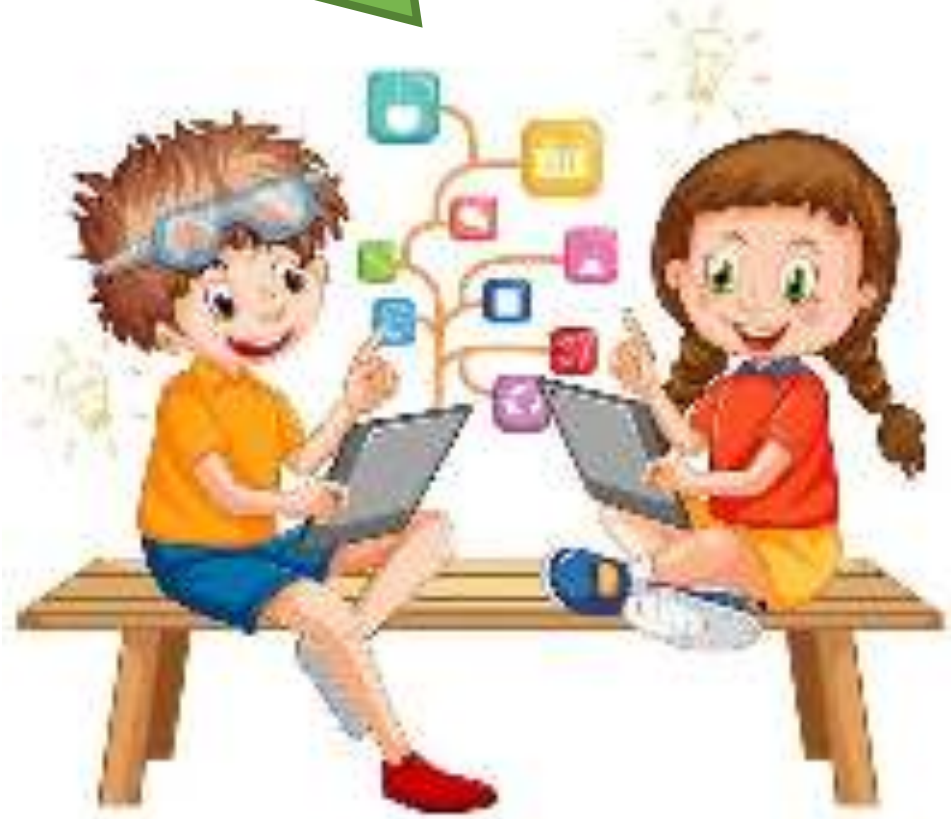

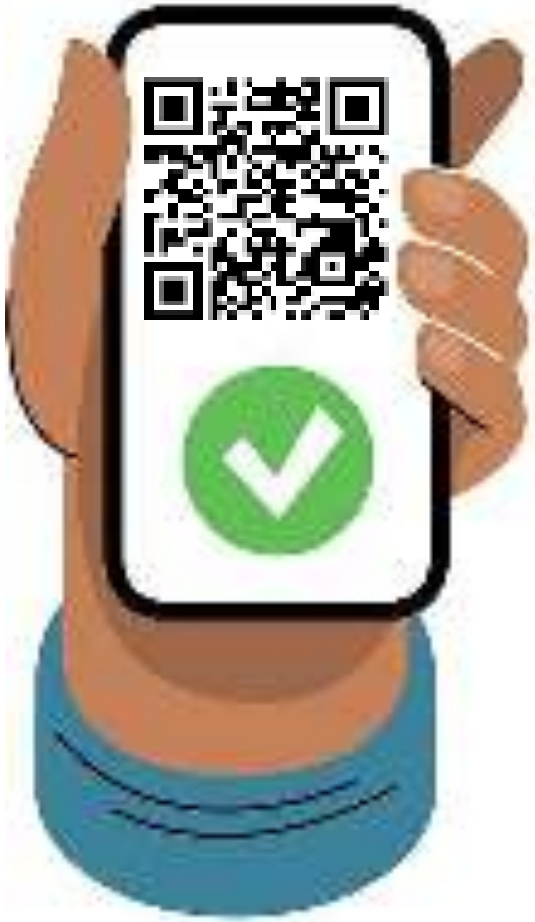

Сьогодні
29.07.2022

Рефлексія навчально-пізнавальної діяльності учнів.

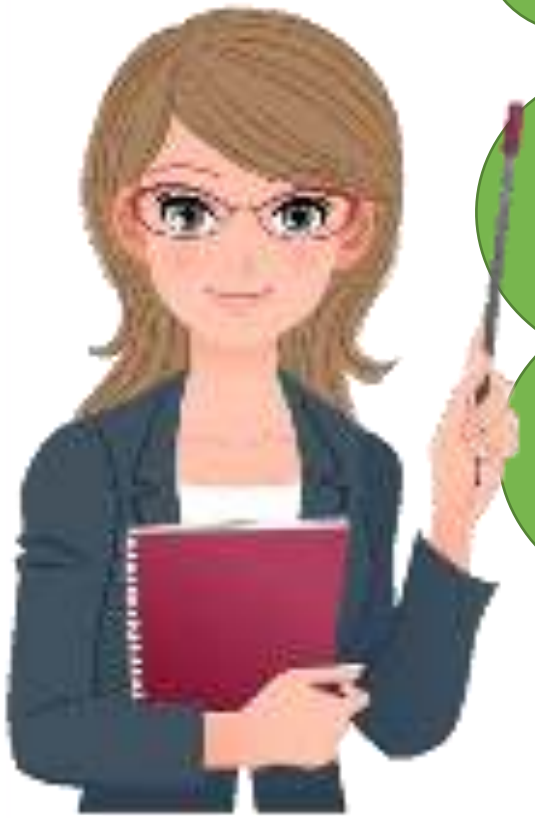

- Якою мовою сьогодні з нами «спілкувалася» математика?
- З якими геометричними фігурами ми мали справу?
- Які фігури вам трапилися вперше?

Сьогодні
29.07.2022

Рефлексія навчально-пізнавальної діяльності учнів.

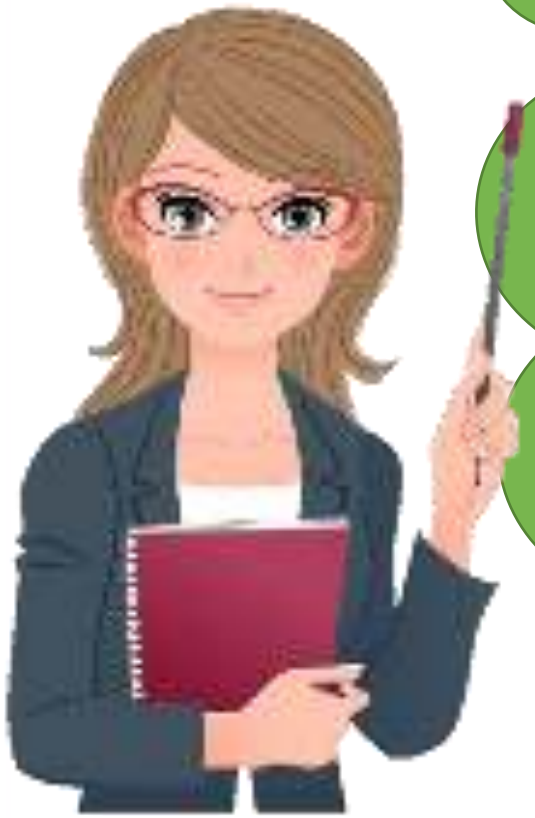

- Про які відомі вам геометричні фігури ми сьогодні не згадали?
- Яка робота на уроці вас зацікавила?
- Які завдання були для вас незвичними?

Сьогодні
29.07.2022

Рефлексія. Оберіть відповідну цеглинку LEGO

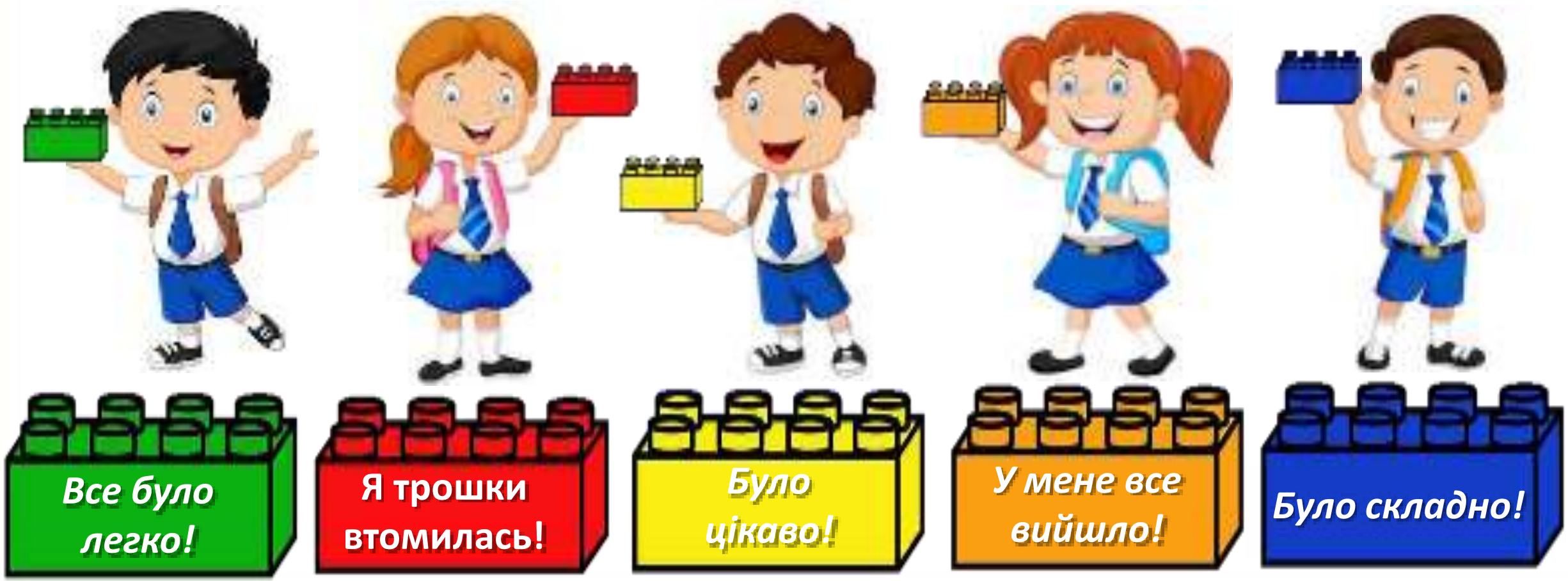

Цеглинку ЛЕГО підійміть, зустріч нашу оцініть!